Cuerpos geométricos

EMPEZAR >

¡Fíjate en estas construcciones!

¿A qué cuerpos geométricos te recuerdan?

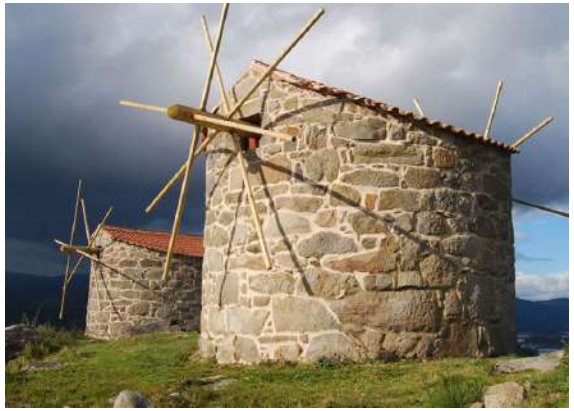

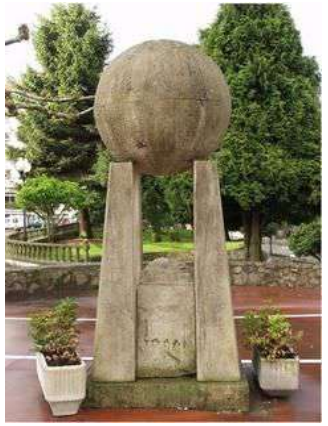

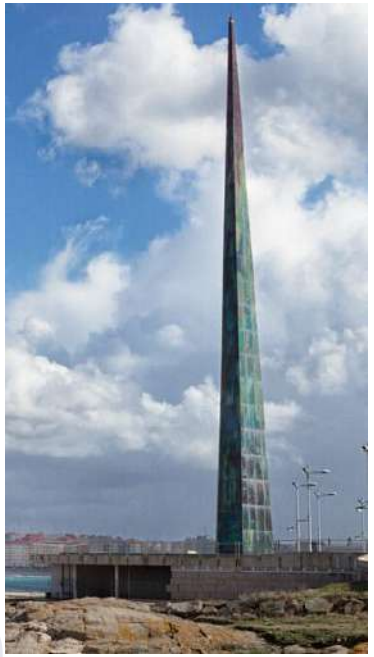

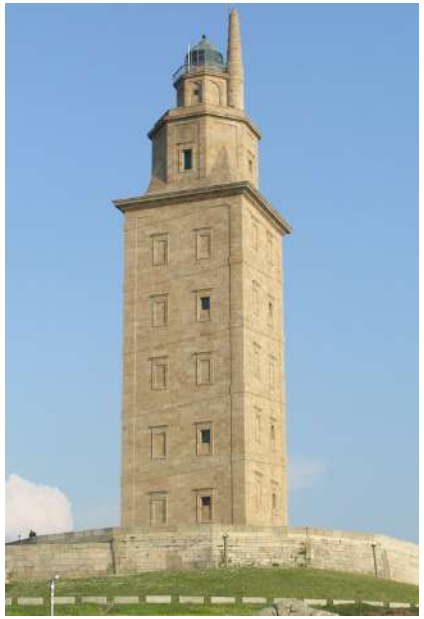

Pasa con el ratón por encima de las imágenes.

Índice

- los cuerpos geométricos
- Los poliedros y los cuerpos redondos
- Los poliedros y sus elementos
- Los prismas
- Clasificación de los prismas
- Pirámides
- Clasificación de las pirámides
- Cuerpos redondos y sus elementos
- Desarrollo plano de los cuerpos geométricos

Los cuerpos geométricos

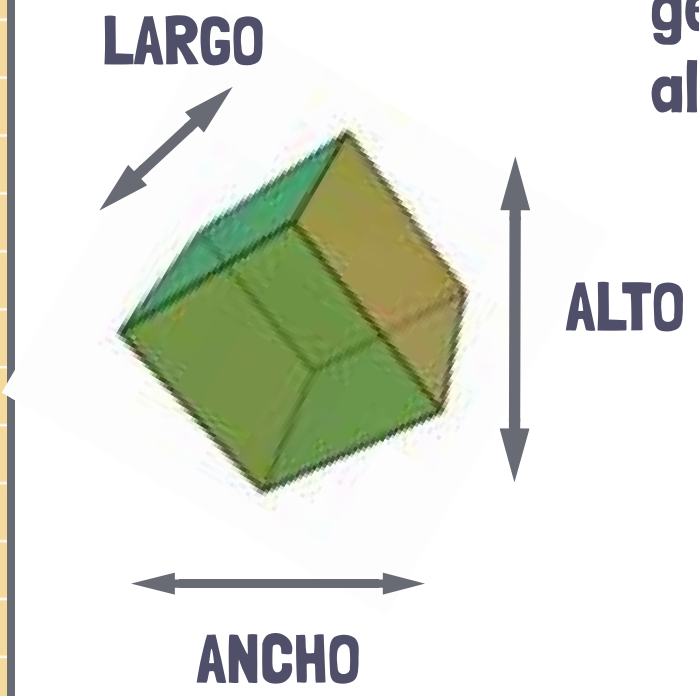

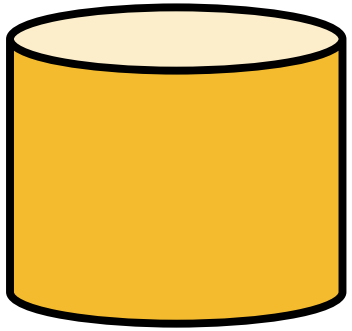

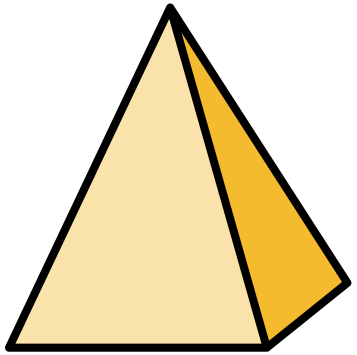

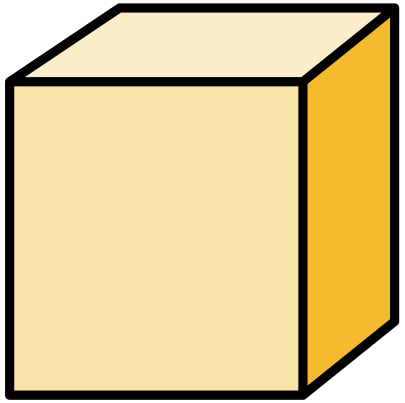

Un sólido o cuerpo geométrico es una figura geométrica de tres dimensiones (largo, ancho y alto), que ocupa un lugar en el espacio.

TIPOS de cuerpos geométricos

2 tipos de cuerpos geométricos

POLIEDROS

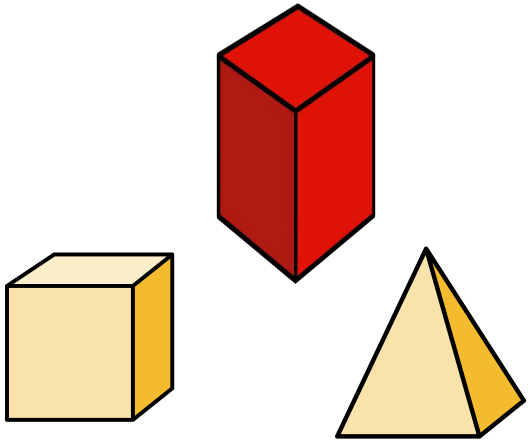

las superficies son planas.

CUERPOS REDONDOS

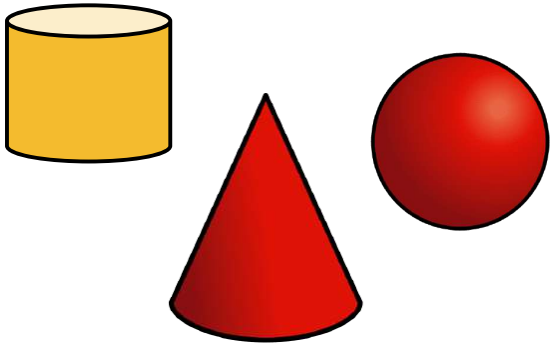

Tienen alguna superficie curva.

Clasifica estos cuerpos geométricos

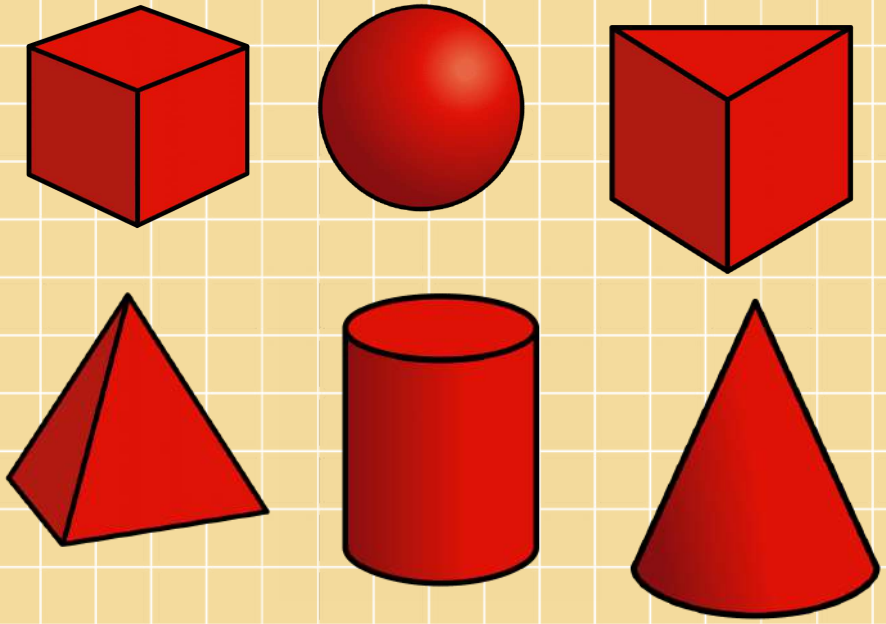

Poliedros

Cuerpos redondos

Comprobar

Elementos de los prismas y pirámides

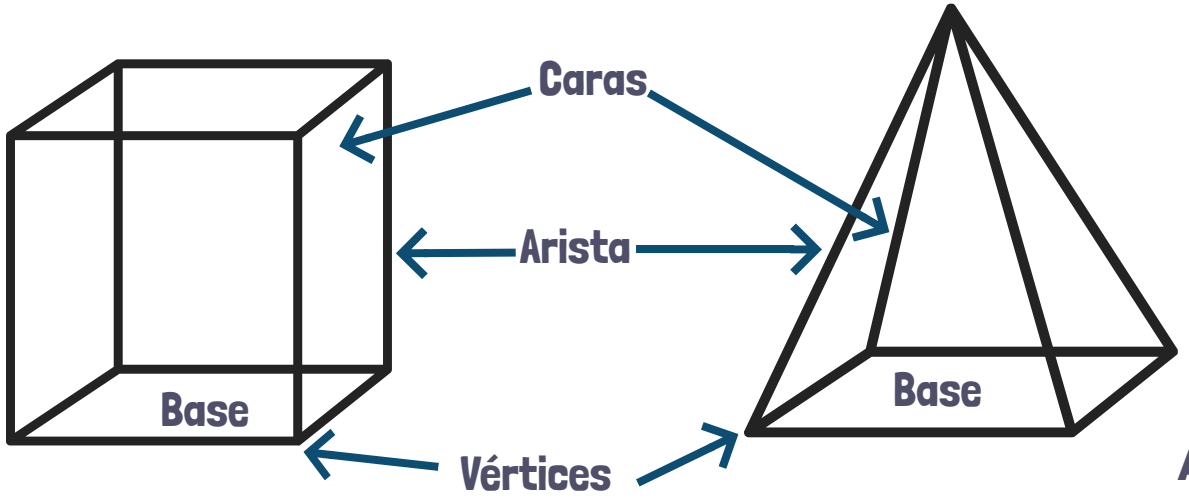

Caras: lados planos

Base: Cara de apoyo

Arista: Unión entre dos lados

Vértice: Unión de 3 o más aristas

Coloca el nombre de los elementos de la pirámide.

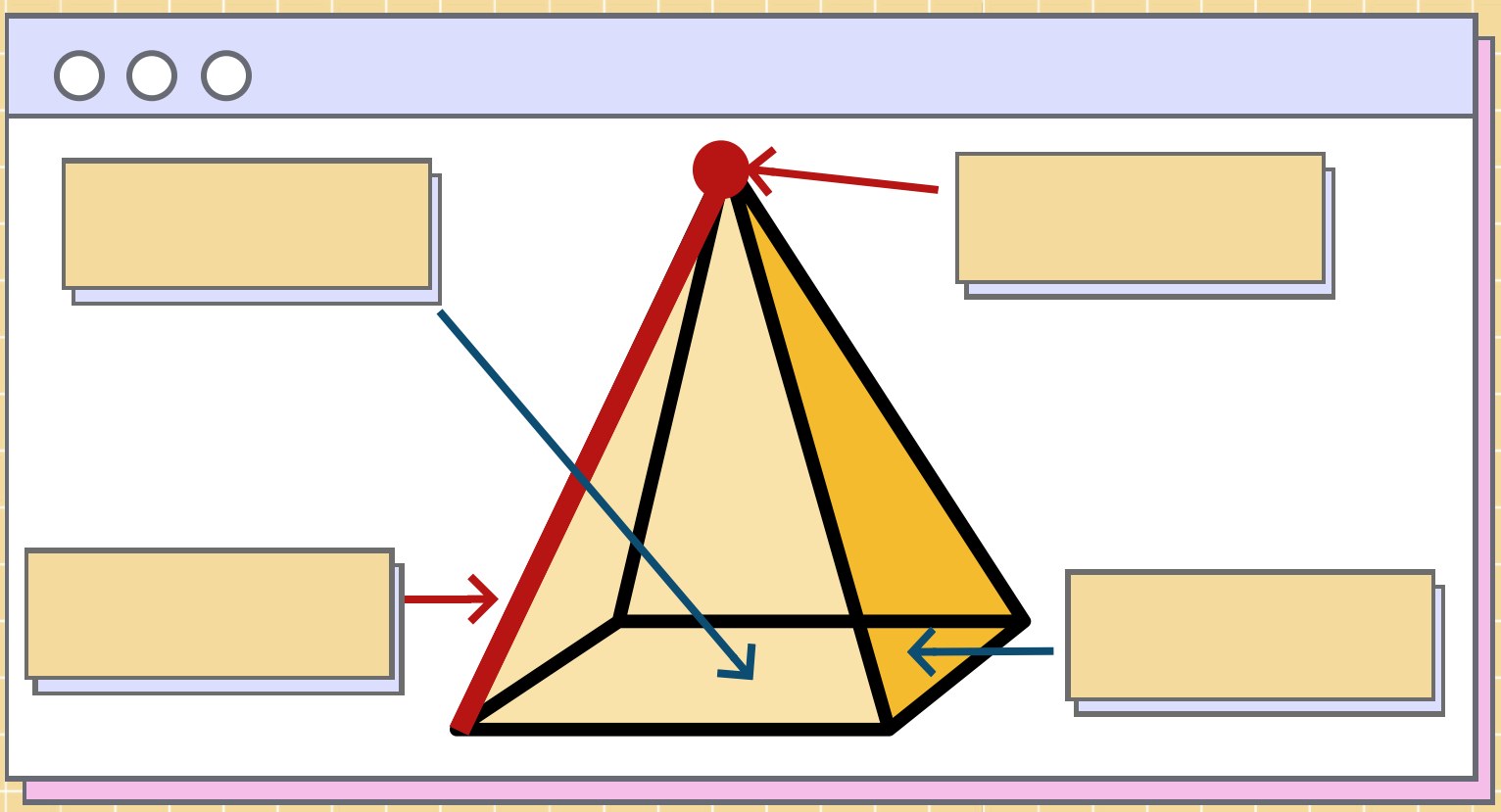

CARA

BASE

VÉRTICE

ARISTA

Comprobar

Los prismas

¿Cómo son los prismas?

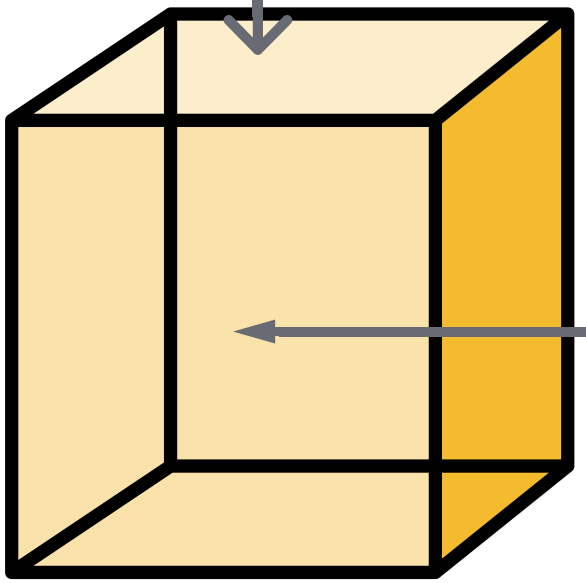

Prisma cuadrangular

6 caras
12 aristas
8 vértices

2 caras paralelas, son las bases.

El resto de **caras** son **paralelogramos.**

Clasificación // Prismas

Se clasifican según el polígono de sus bases.

Prisma triangular

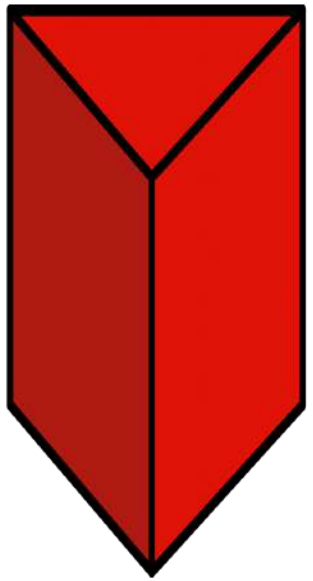

Base: triángulo

Prisma cuadrangular

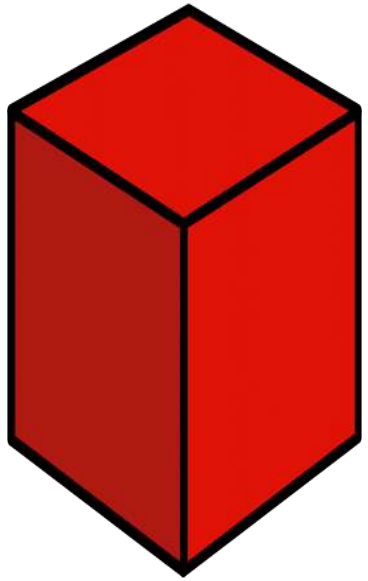

Base: cuadrado

Prisma hexagonal

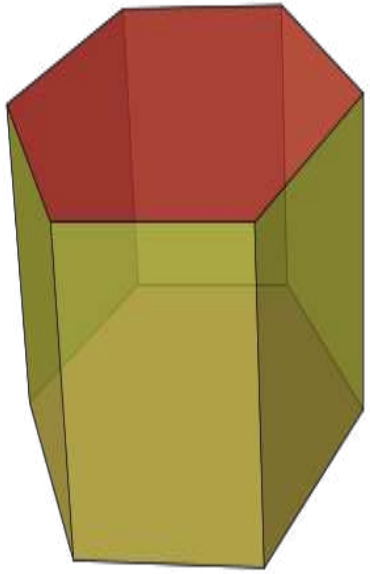

Base: hexágono

Las pirámides

¿Cómo son las pirámides?

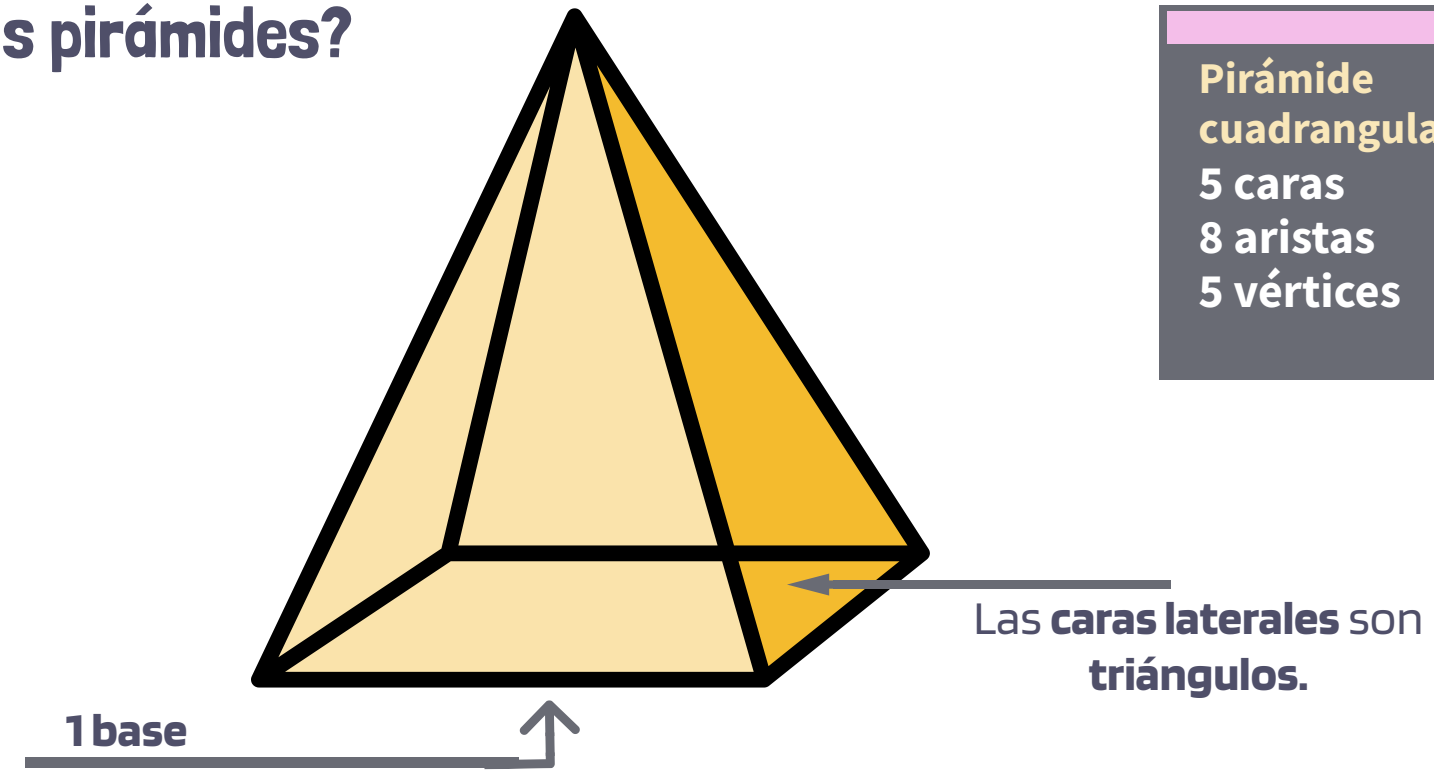

Pirámide cuadrangular
5 caras
8 aristas
5 vértices

Clasificación // Pirámides

Se clasifican según el polígono de su base.

Pirámide triangular

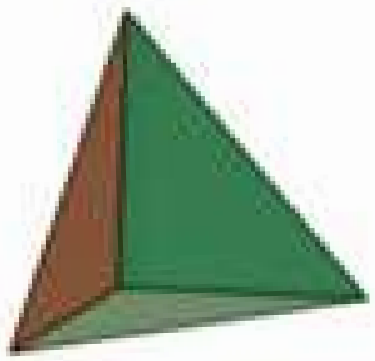

Base: triángulo

Pirámide cuadrangular

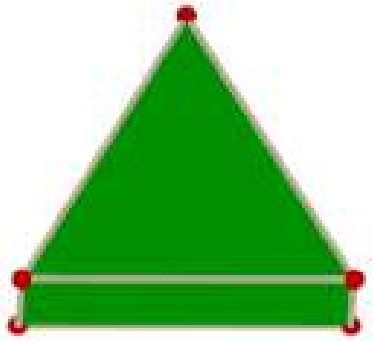

Base: cuadrado

Pirámide hexagonal

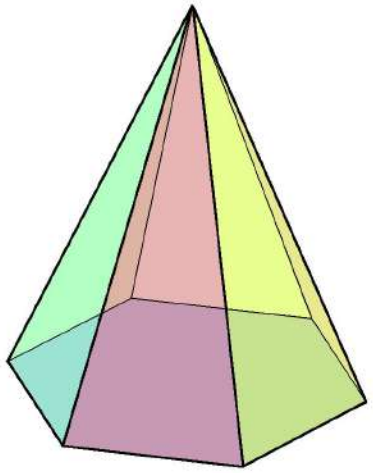

Base: hexágono

Cuerpos redondos

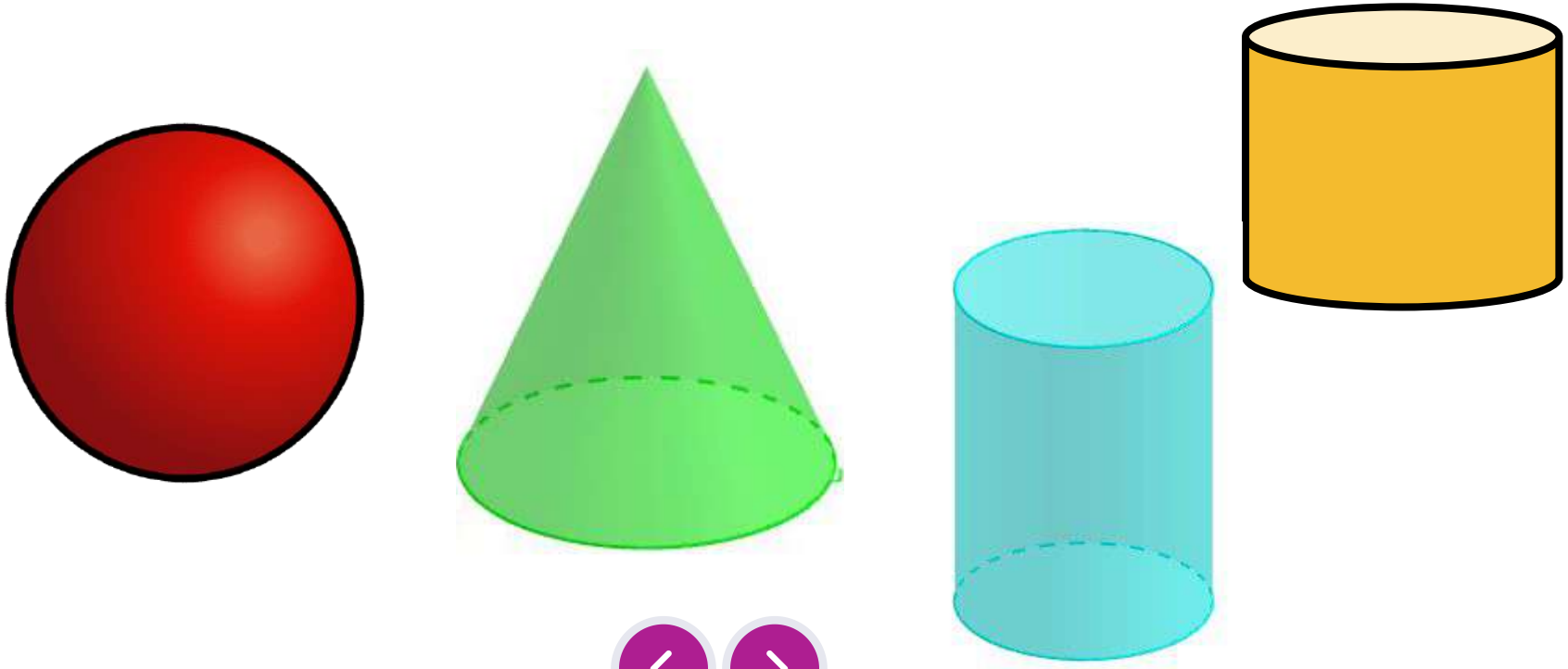

Los cuerpos geométricos con superficies curvas se llaman **CUERPOS REDONDOS**

Cuerpos redondos // elementos

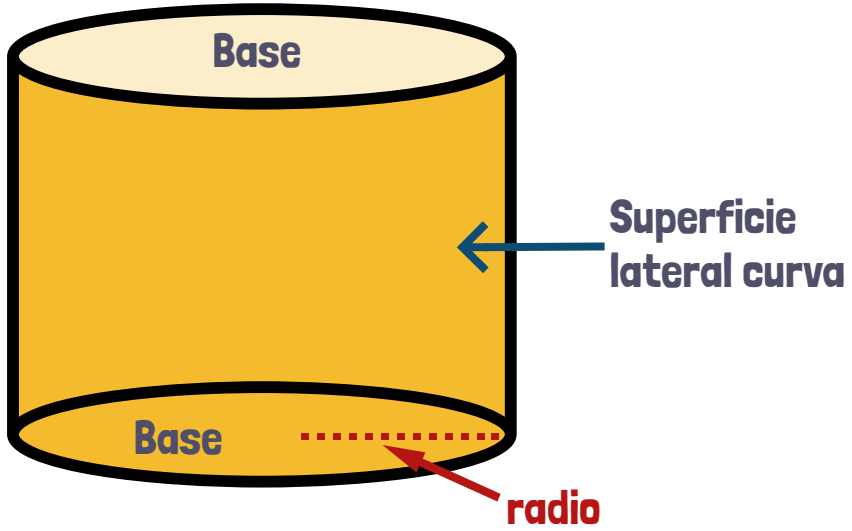

CILINDRO

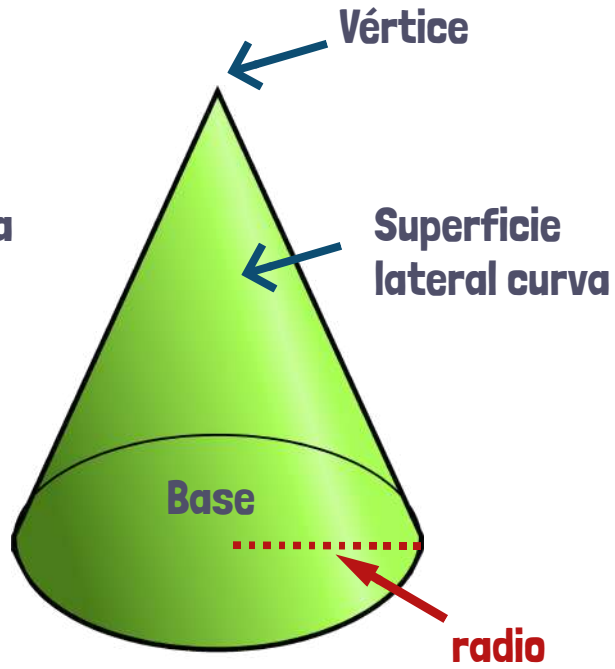

CONO

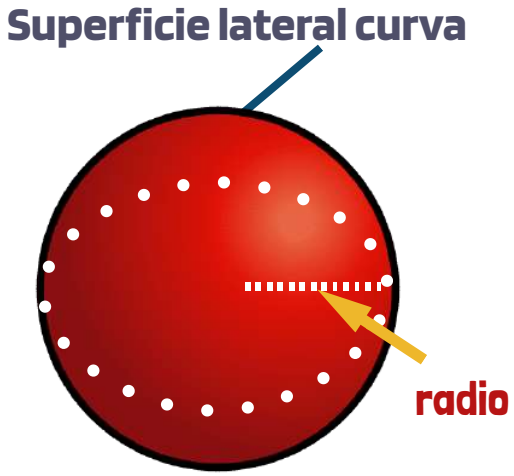

ESFERA

Actividad

¿Qué cuerpos geométricos puedes ver en esta construcción?

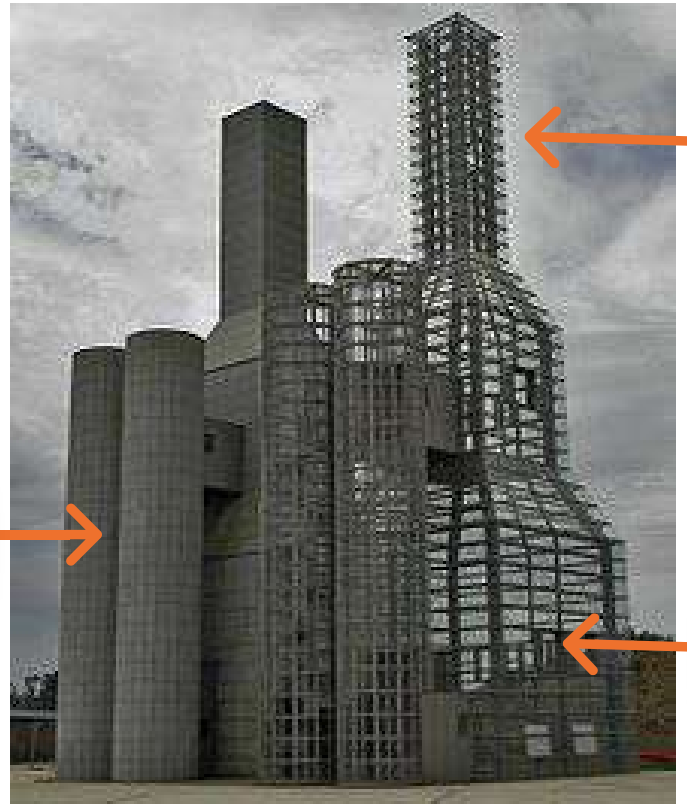

Cilindro

Prisma

Cubo

Torres Hejduk. Cidade da Cultura (Santiago de compostela)

Comprobar

Actividad

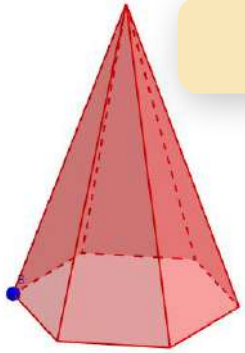

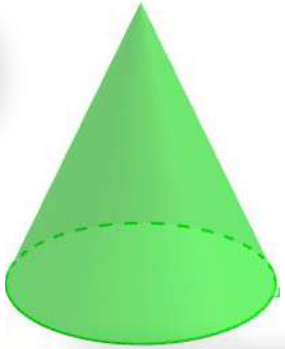

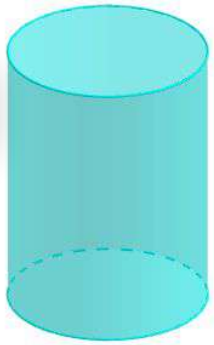

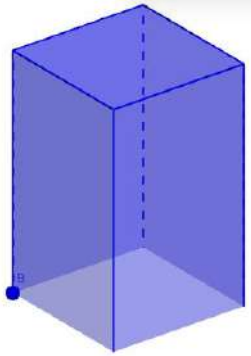

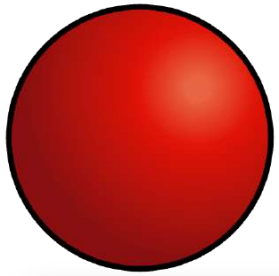

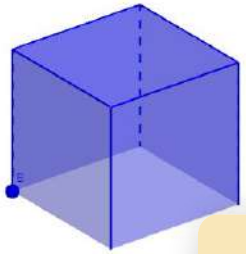

¿Cómo se llaman estos cuerpos geométricos?

- PRISMA
- ESFERA
- CUBO
- CILINDRO
- PIRÁMIDE
- CONO

Comprobar

Comprueba lo que sabes

¡VAMOS!

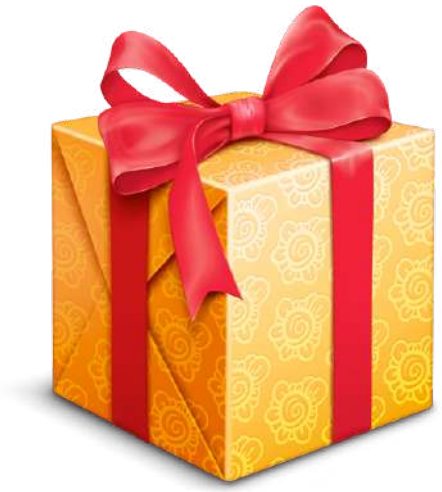

1

¿Qué forma tiene este regalo?

PRISMA

CONO

PIRÁMIDE

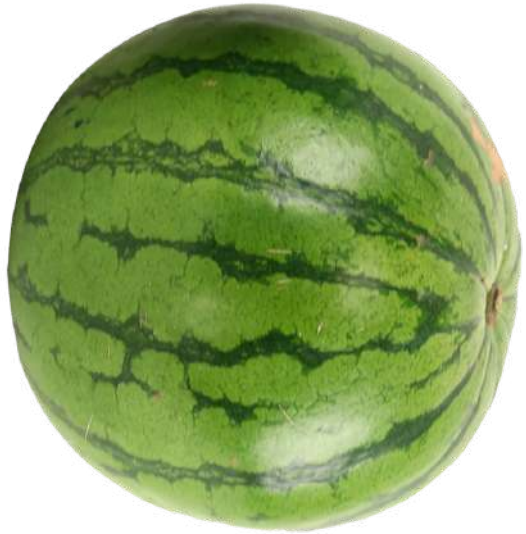

2

¿Qué forma tiene la sandía?

PIRÁMIDE

CILINDRO

ESFERA

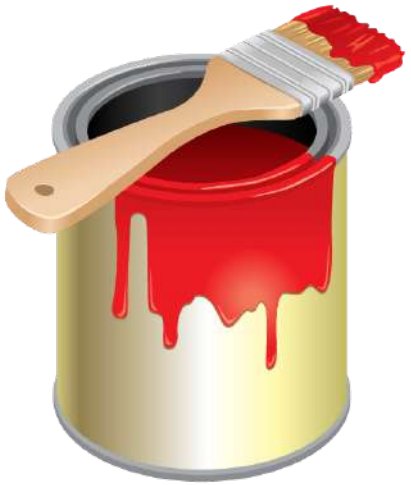

3

¿Qué forma tiene este bote de pintura?

CILINDRO

ESFERA

PIRÁMIDE

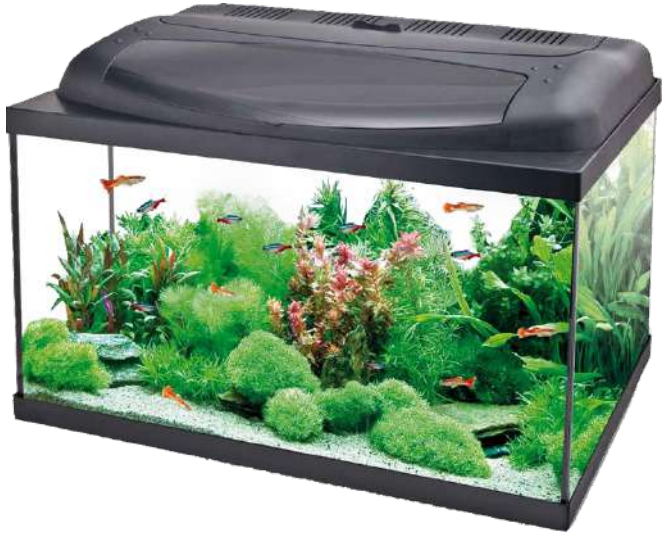

4

¿Qué forma tiene el acuario?

CONO

PRISMA

PIRÁMIDE

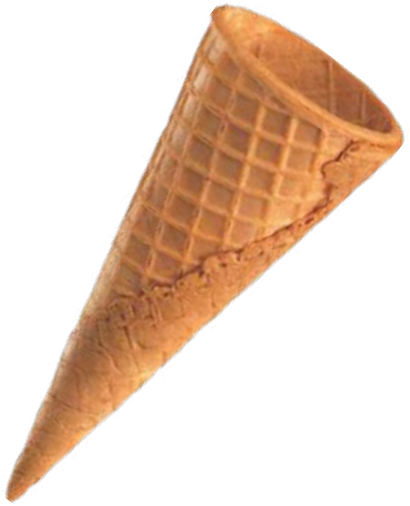

5

¿Qué forma tiene el cucurucho de helado?

CONO

PRISMA

CILINDRO

¡MUY BIEN!

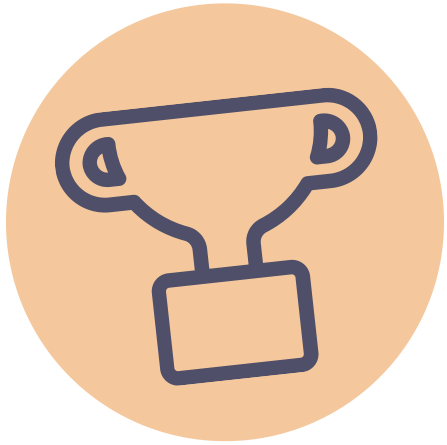

Desarrollo plano

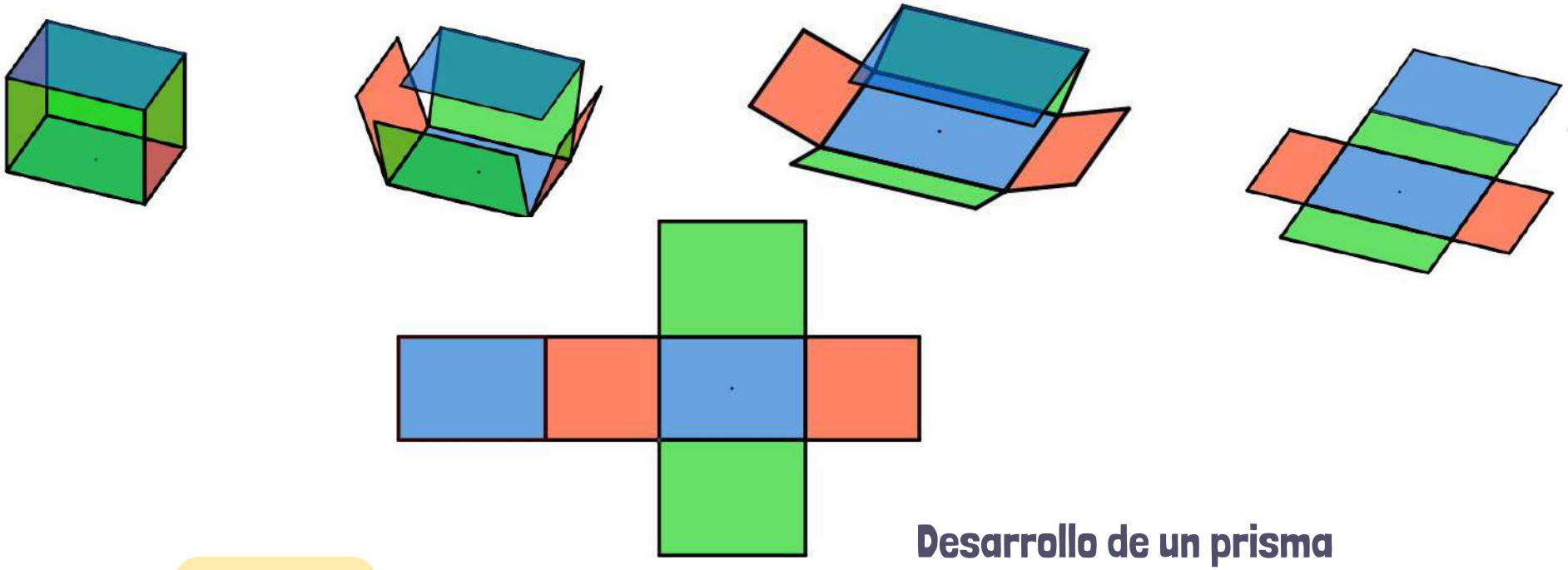

El desarrollo plano de un cuerpo geométrico es su **DESDOBLAMIENTO** en una superficie plana.

Desarrollo de un prisma

+ INFO

Desarrollo plano // poliedros

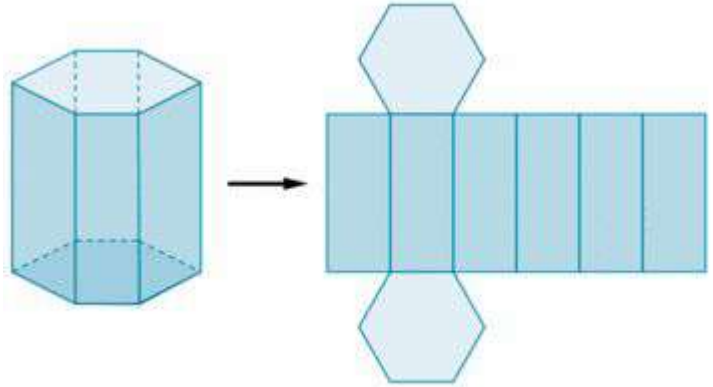

Desarrollo de un prisma

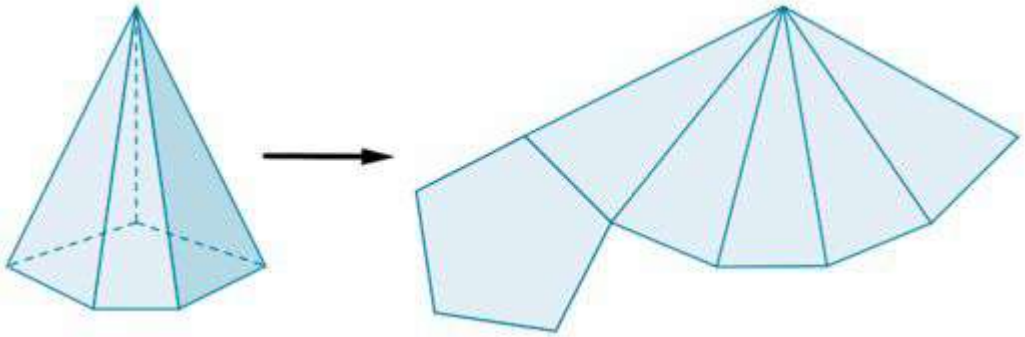

Desarrollo de una pirámide

Desarrollo plano // cuerpos redondos

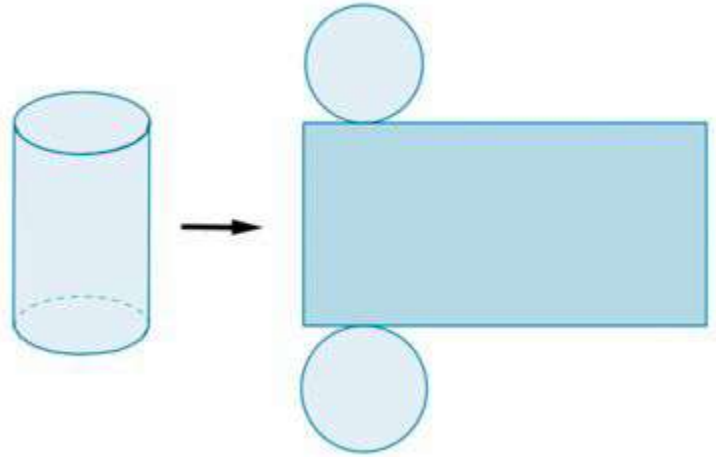

Desarrollo de un cilindro

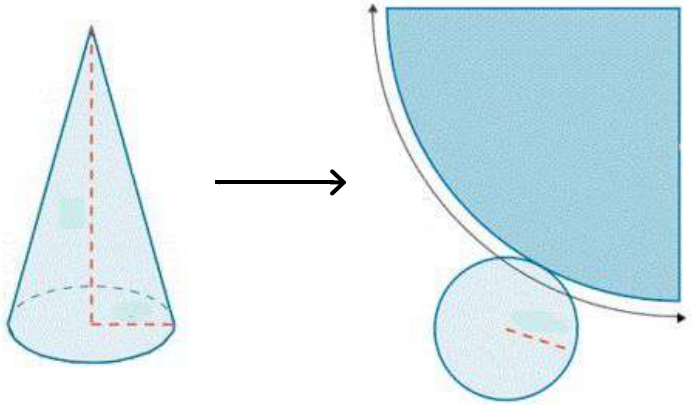

Desarrollo de un cono

Comprueba lo que sabes

¡VAMOS!

Quiz

1

¿Qué objeto tiene forma de **cono**?

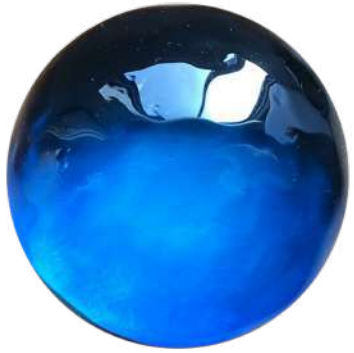

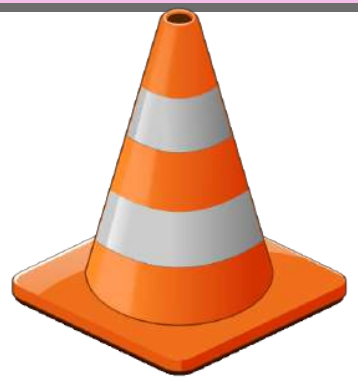

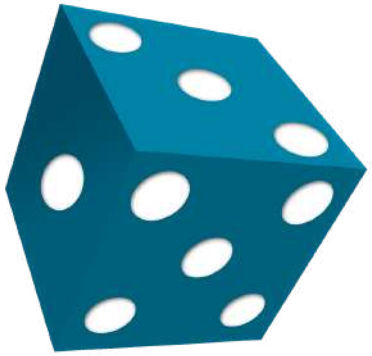

Quiz

2

¿Qué objeto tiene forma de **prisma**?

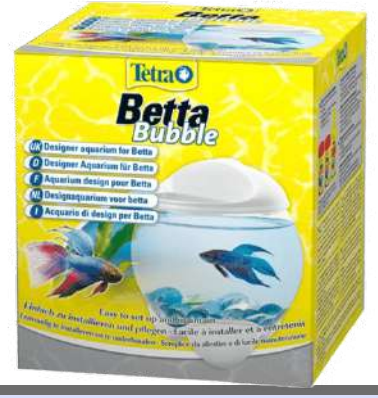

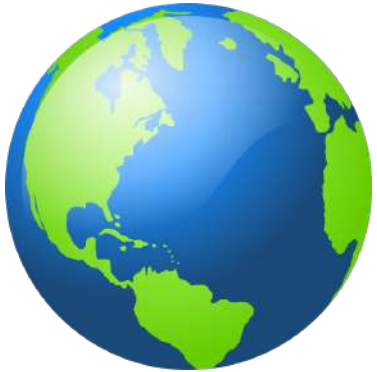

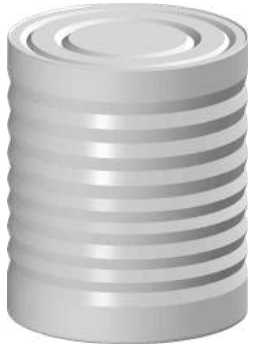

Quiz

3

¿Qué objeto tiene forma de **esfera**?

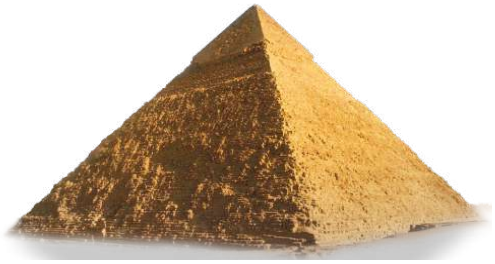

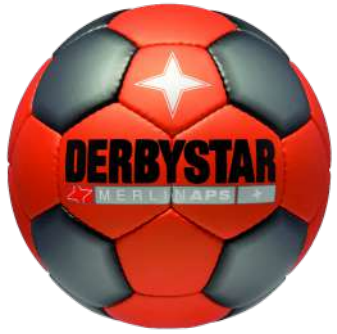

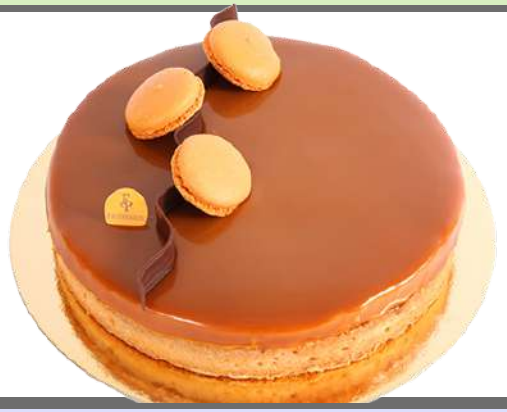

Quiz

4

¿Qué objeto tiene forma de **cilindro**?

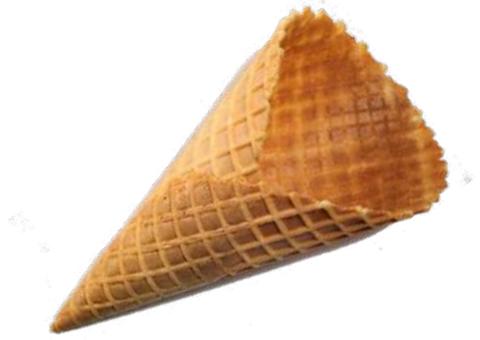

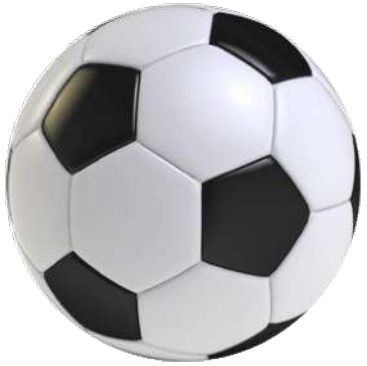

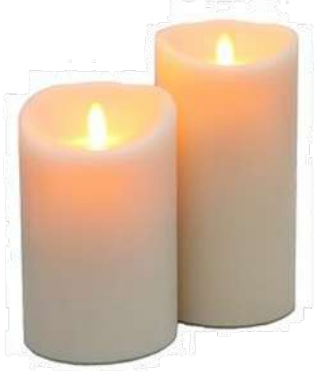

Quiz

5

¿Qué objeto tiene forma de pirámide?

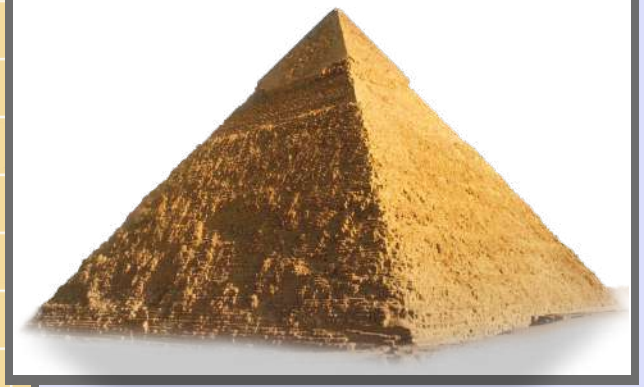

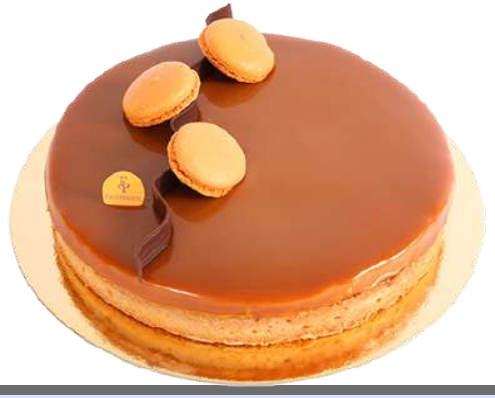

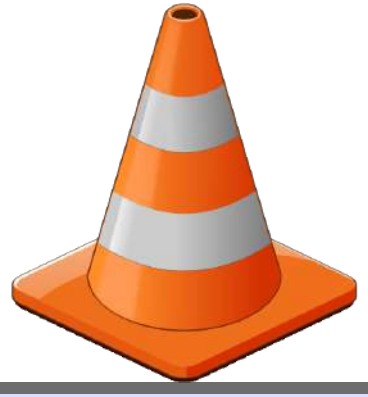

¡BIEN HECHO!

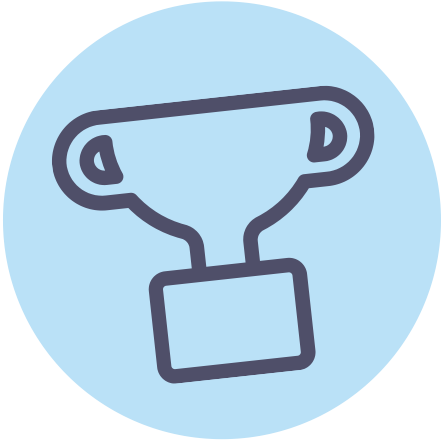

¡Has hecho un trabajo estupendo!

Fin de la presentación