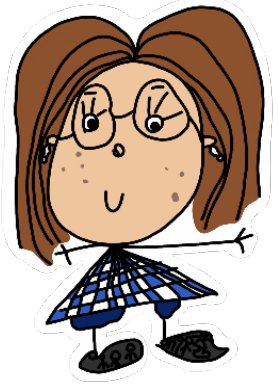

Prohibida la venta de este material o reproducción a terceros.

Prohibida la réplica o plagio del contenido y de las imágenes de este material.

Todos los materiales los puedes encontrar en la web mansdeoro.com

Síguenos en Instagram y Tik-Tok @mansdeoro

Y para cualquier duda, sugerencia o problema, escribe a info@mansdeoro.com

Sold to
seijasriadigossandra@gmail.com

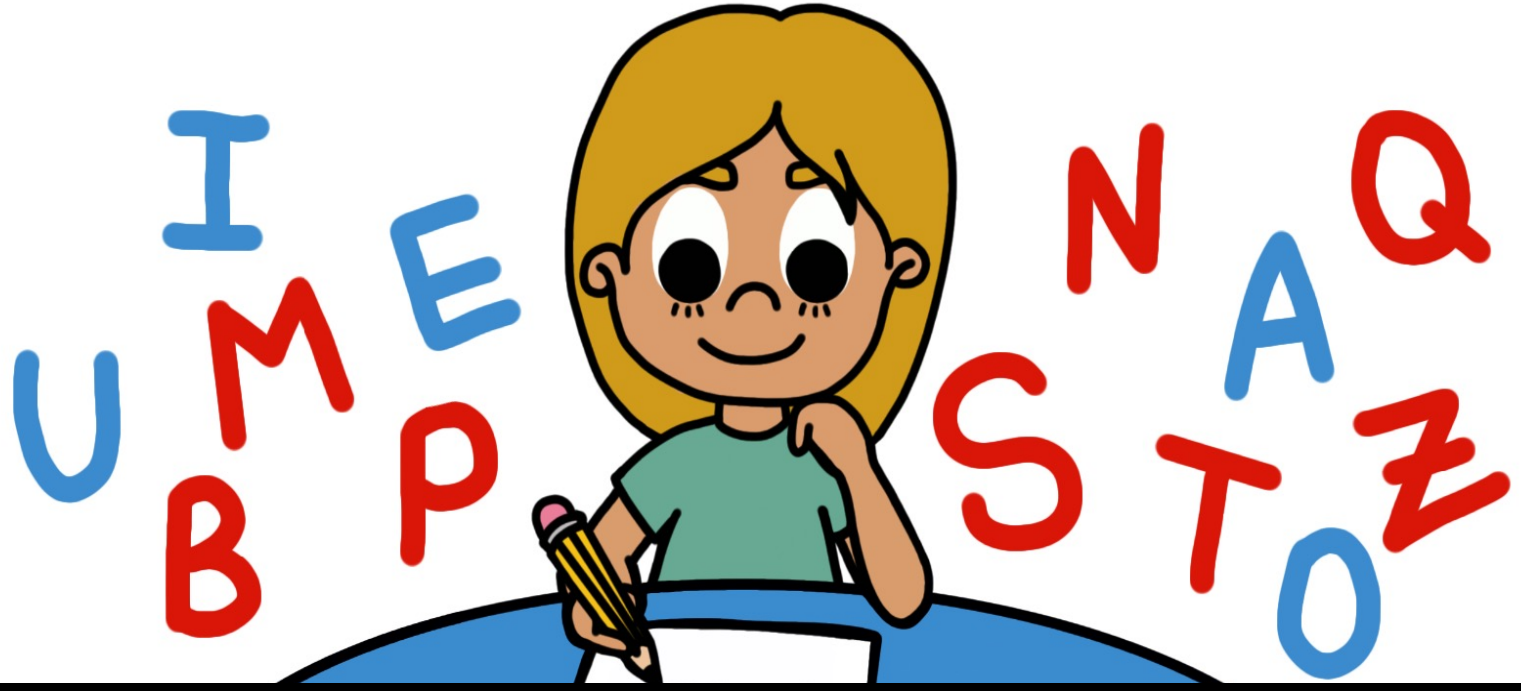

FORMAMOS PALABRAS

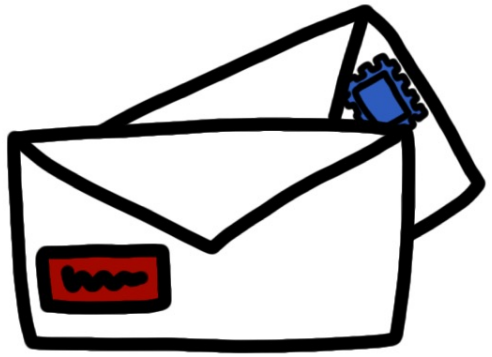

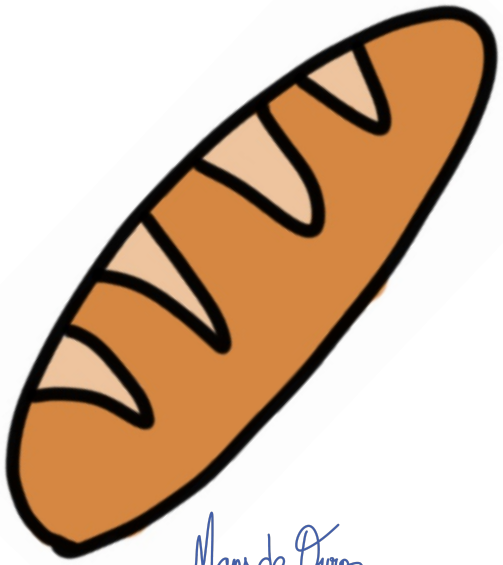

Mans de Ouro

A	B	C	D	E
F	G	H	I	J

K	L	M	N	Ñ
O	P	Q	R	S

T	U	V	W	X
Y	Z			

A	B	C	D	E
F	G	H	I	J

K	L	M	N	Ñ
O	P	Q	R	S

T	U	V	W	X
Y	Z			

A	B	C	D	E
F	G	H	I	J

K	L	M	N	Ñ
O	P	Q	R	S

T U V W X

Y Z

A	B	C	D	E
F	G	H	I	J

K	L	M	N	Ñ
O	P	Q	R	S

T	U	V	W	X
Y	Z	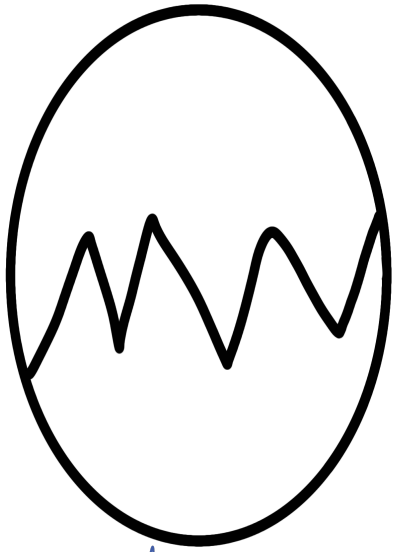	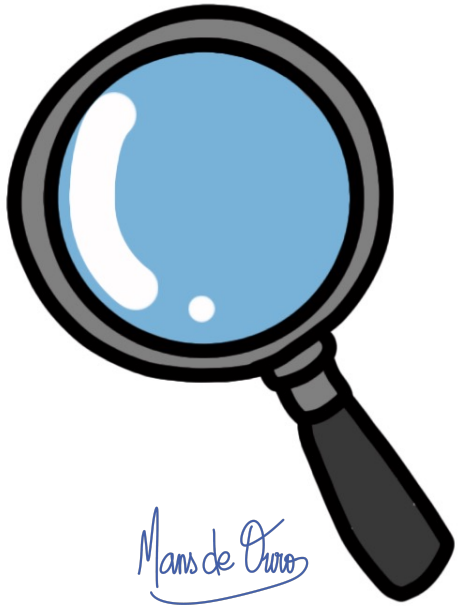	

A	B	C	D	E
F	G	H	I	J

K	L	M	N	Ñ
O	P	Q	R	S

T U V W X

Y Z

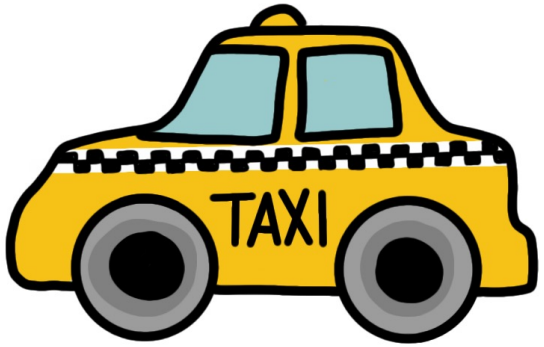

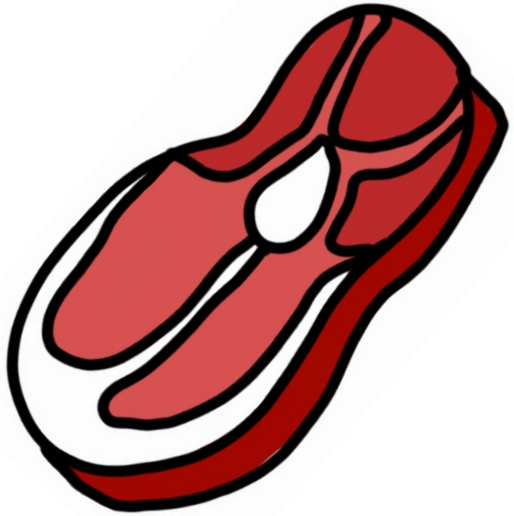

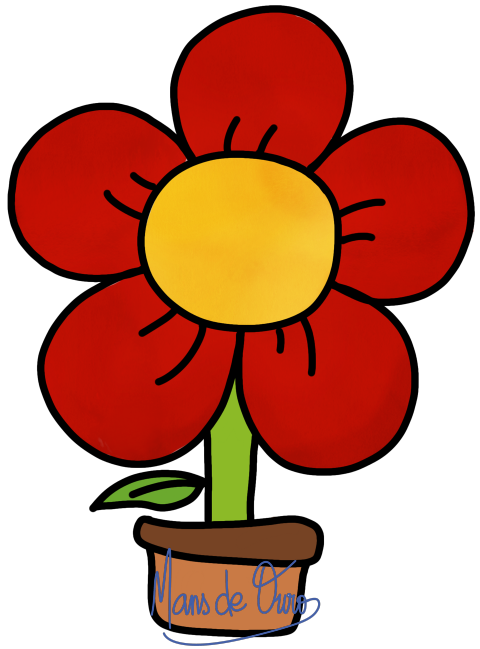
Mans de Ouro

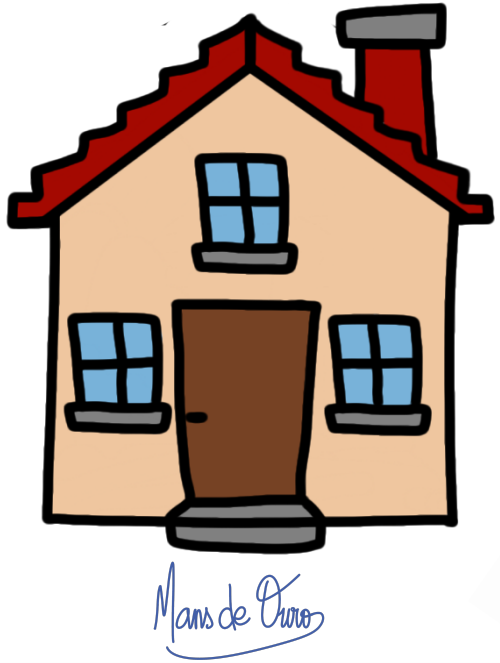
Mans de Ouro

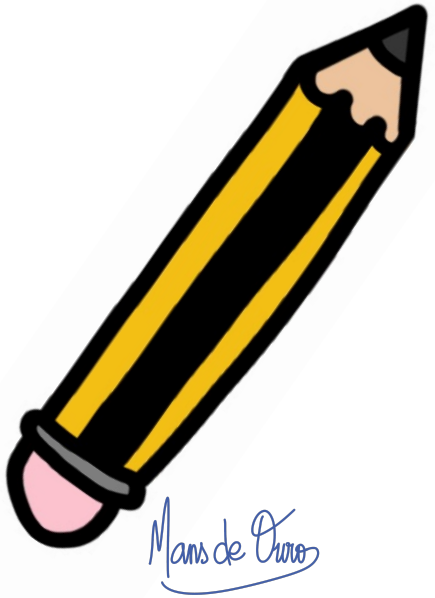
Mans de Ouro

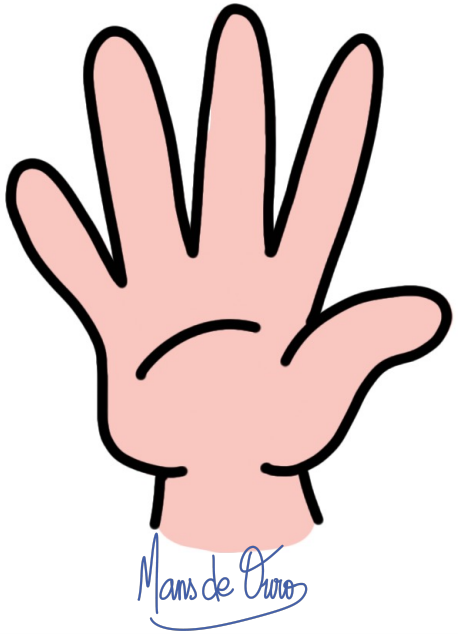
Mans de Ouro

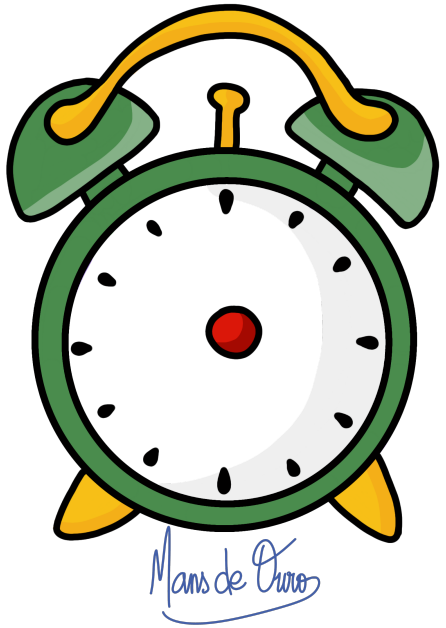
Mans de Ouro

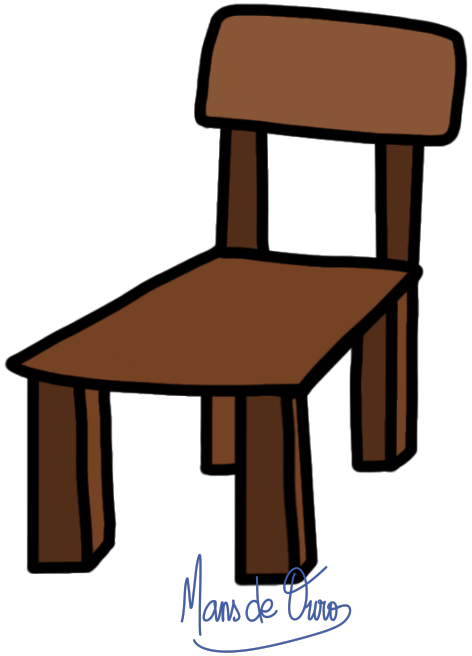
Mans de Ouro

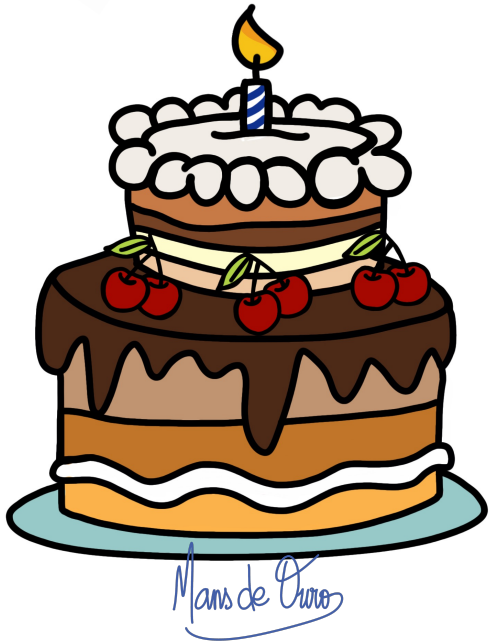
Mans de Ouro

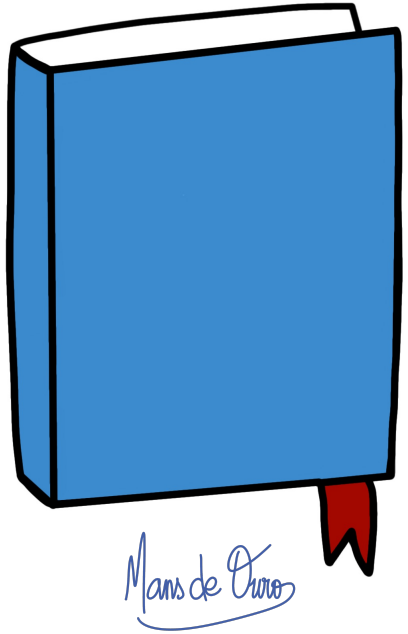
Mans de Ouro

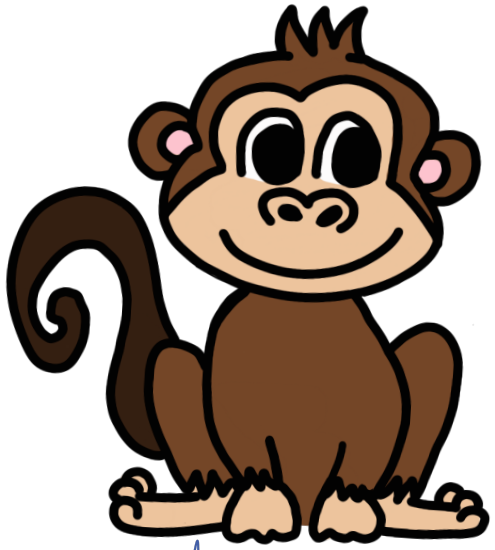

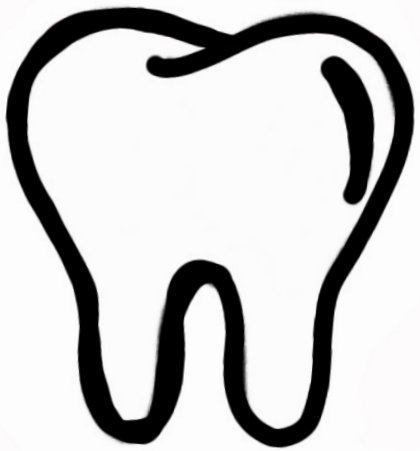

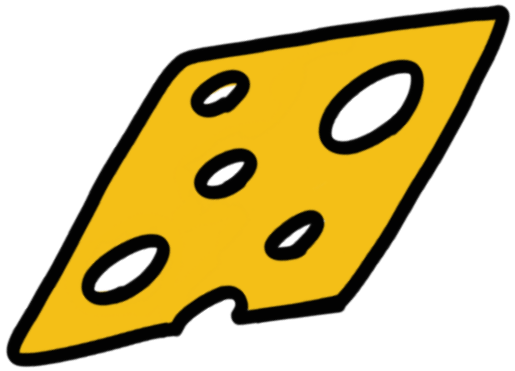

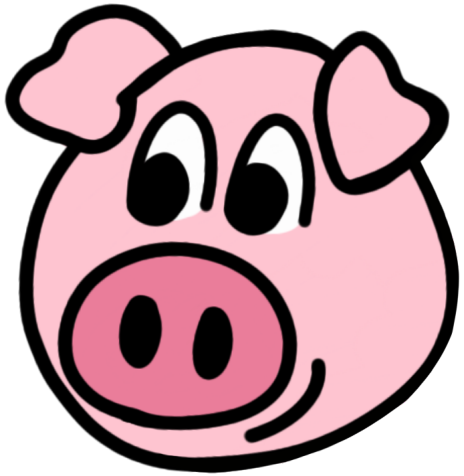

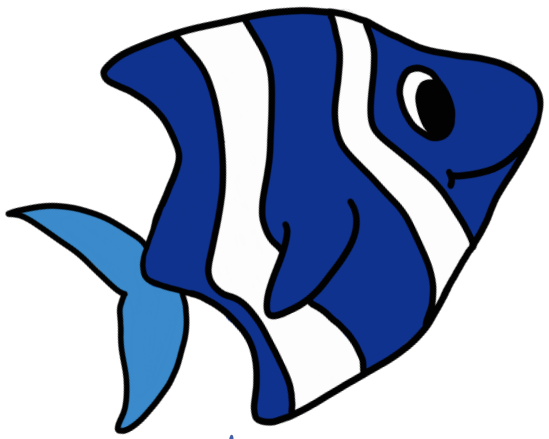

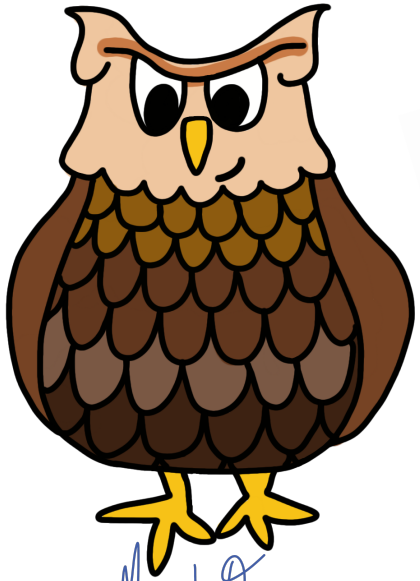

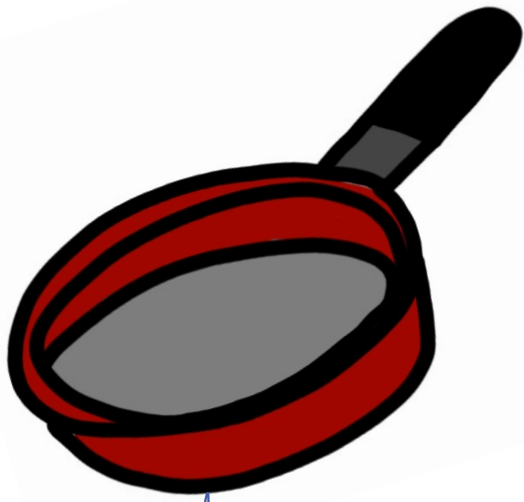

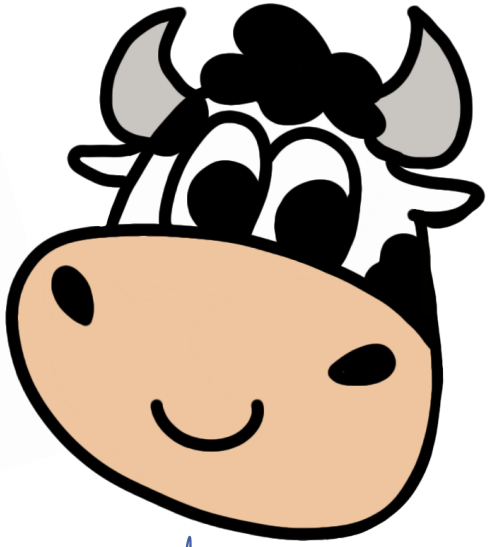

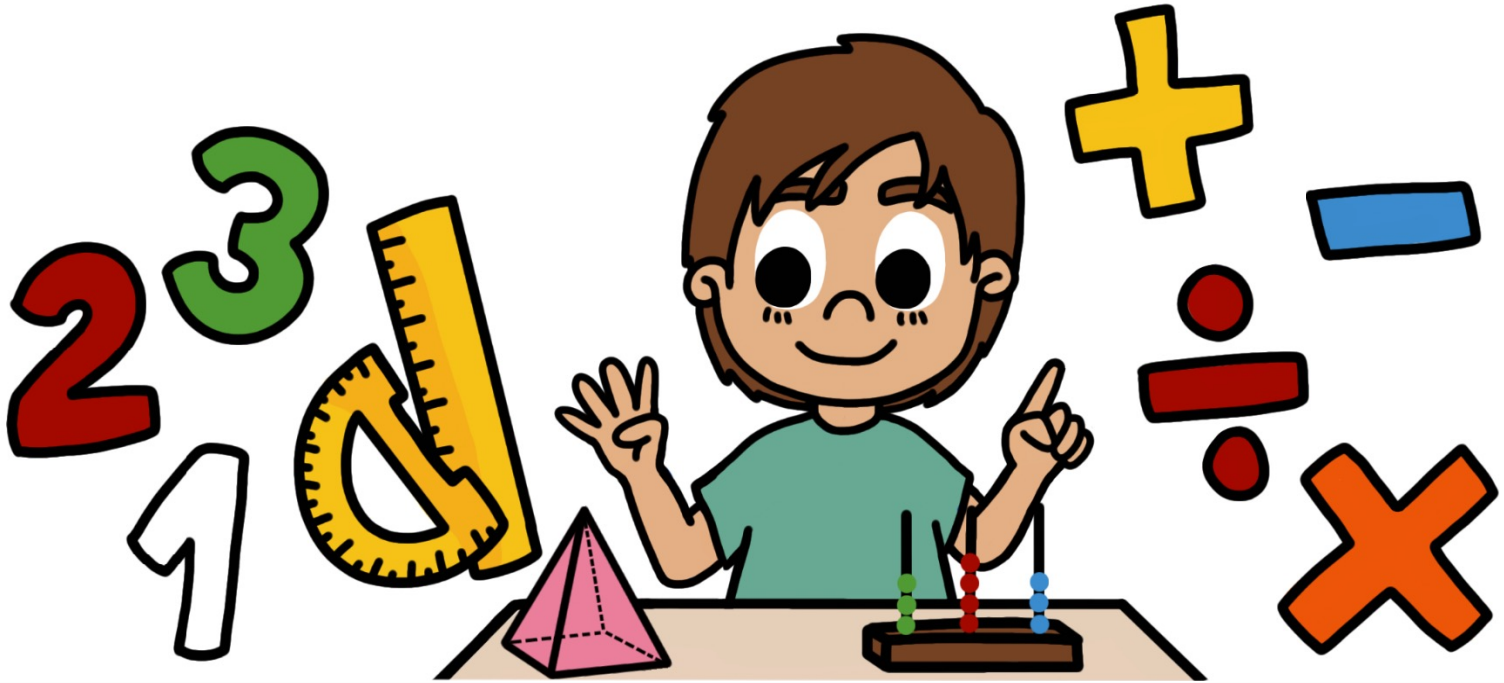

PROBLEMAS MATEMÁTICOS

Mans de Ouro

En la granja del tío de Mario hay 38 vacas. Me ha dicho que ayer nacieron 28 terneros. ¿Cuántos animales hay ahora en la granja?

En un estanque hay 27 ranas. 12 de ellas están encima de los nenúfares. ¿Cuántas ranas están entonces en el agua?

Una tienda de ropa tiene 70 camisetas. 40 camisetas son azules y el resto amarillas. ¿Cuántas camisetas hay amarillas en la tienda?

En un supermercado tienen 20 cartones de leche en un estante y 37 en otro. ¿Cuántos cartones de leche tienen en el supermercado?

En mi jardín tengo un manzano que tiene 12 manzanas y un melocotonero que tiene 22 melocotones. ¿Cuánta fruta tengo en mi jardín?

Alicia y Juan han sembrado zanahorias en el huerto. De las 38 semillas solo han nacido 21 zanahorias. ¿Cuántas semillas no han germinado?

María ha sembrado 23 semillas y Oliver ha sembrado 14. ¿Cuántas semillas ha plantado María más que Oliver?

En el parque hay un grupo de 13 niños jugando. Después de merendar se han ido 6. ¿Cuántos niños quedan jugando en el parque?

Rocío tiene 21 años, su padre 54, y su abuela 32 más que su padre. ¿Cuántos años tiene la abuela de Rocío?

Hoy Andrés ha llegado con 58 cromos de fútbol, y ha regalado 23 entre sus amigos de cole. ¿Cuántos cromos le quedan a Andrés?

El martes fue el cumpleaños de Juan. Su padre había encargado 28 bocadillos y han sobrado 11. ¿Cuántos bocadillos se han comido en la fiesta?

De postre mi padre me ha preparado 15 cerezas. Si ya me he comido 3, ¿cuántas cerezas me quedan?

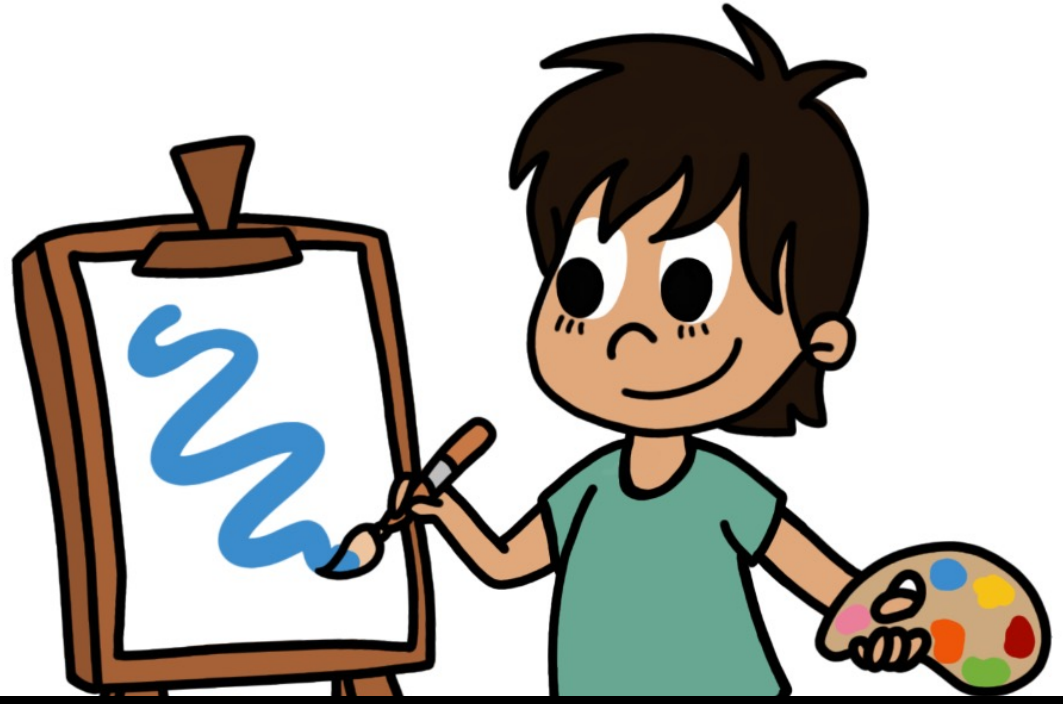

Laura y Susana han visto 45 coches azules y 36 blancos. ¿Cuántos coches han visto en total?

DIBUJOS PASO A PASO

Mans de Ouro

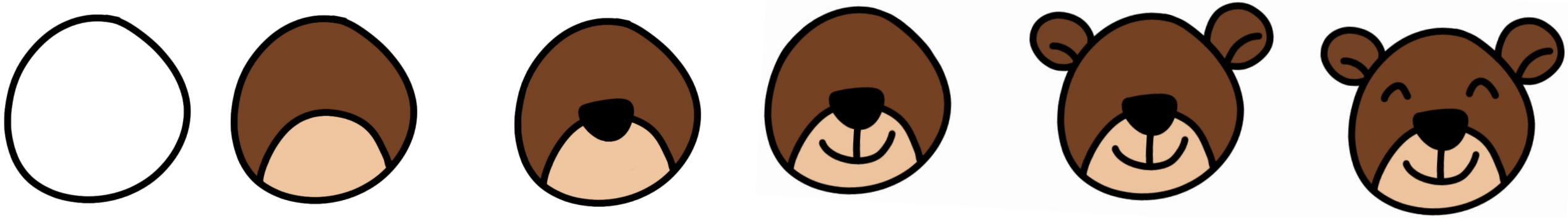

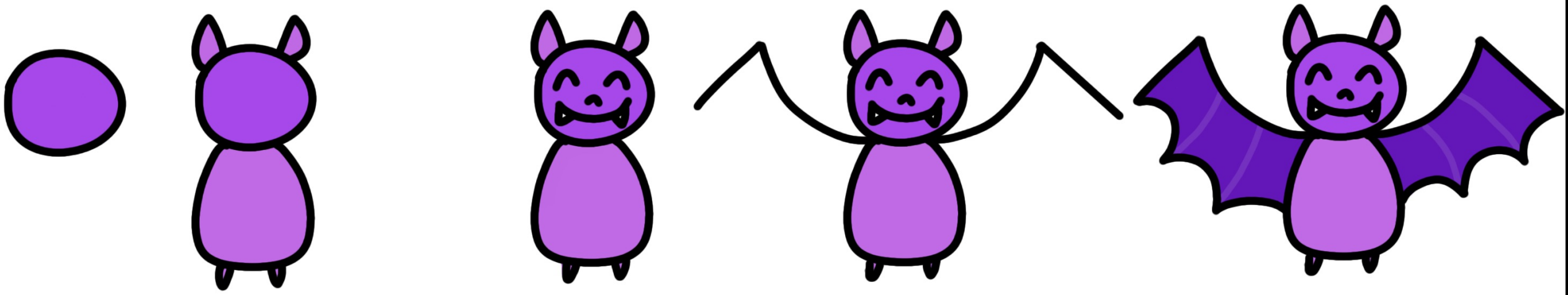

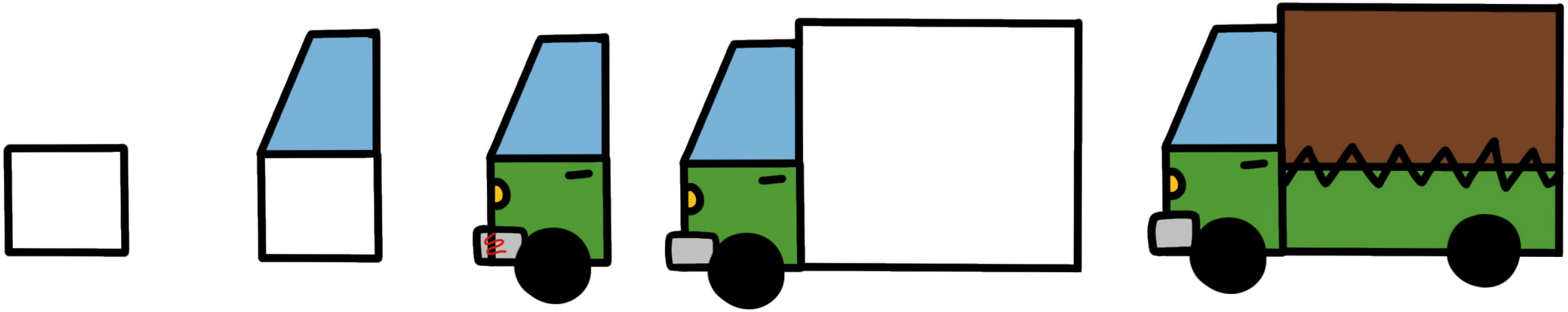

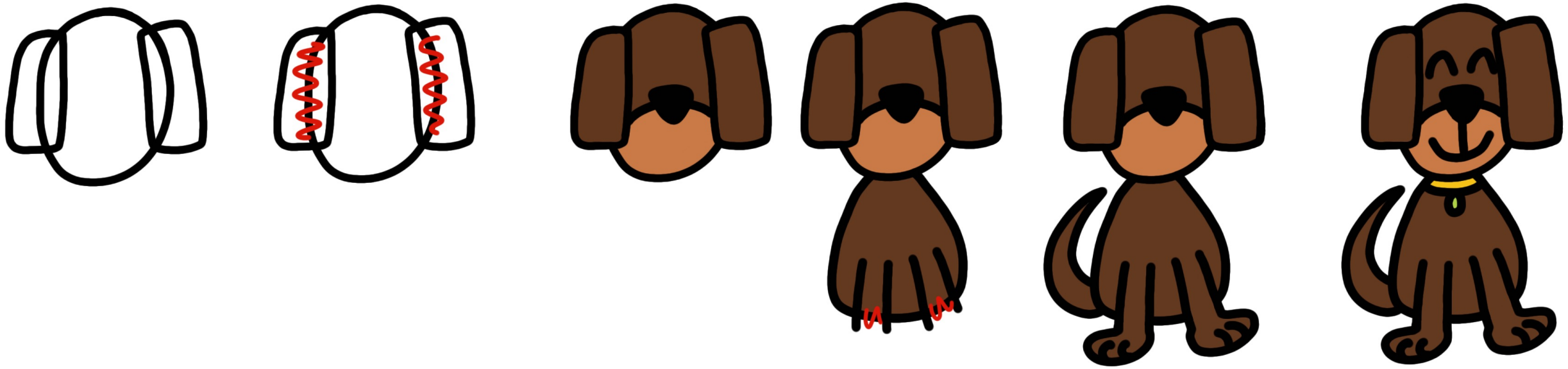

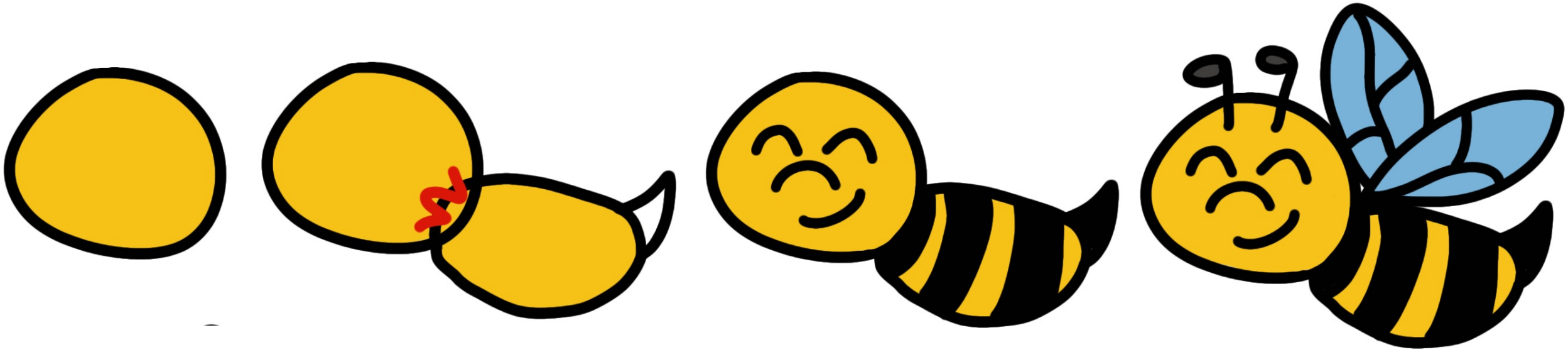

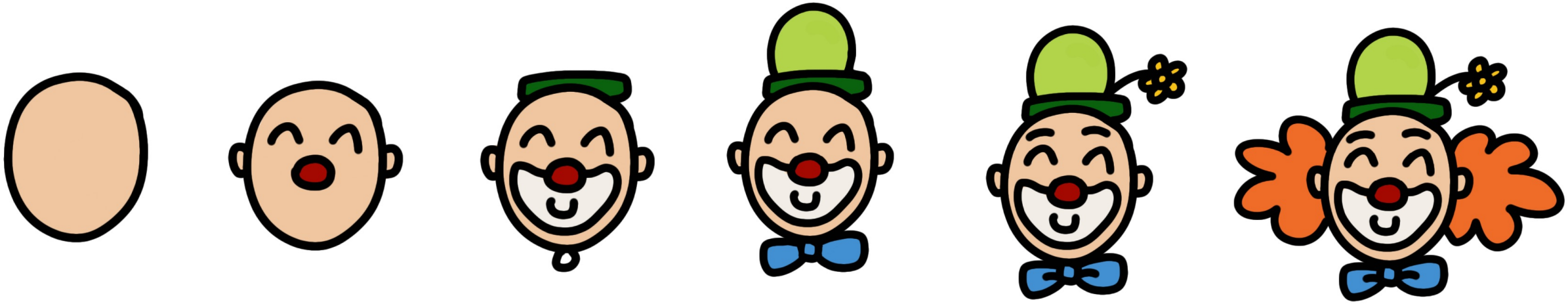

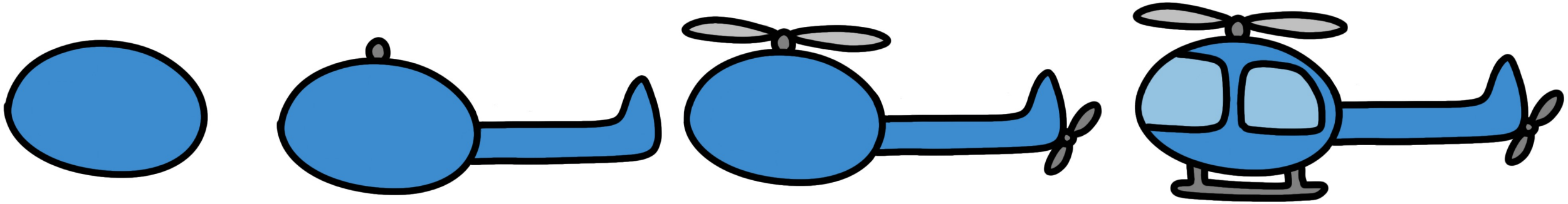

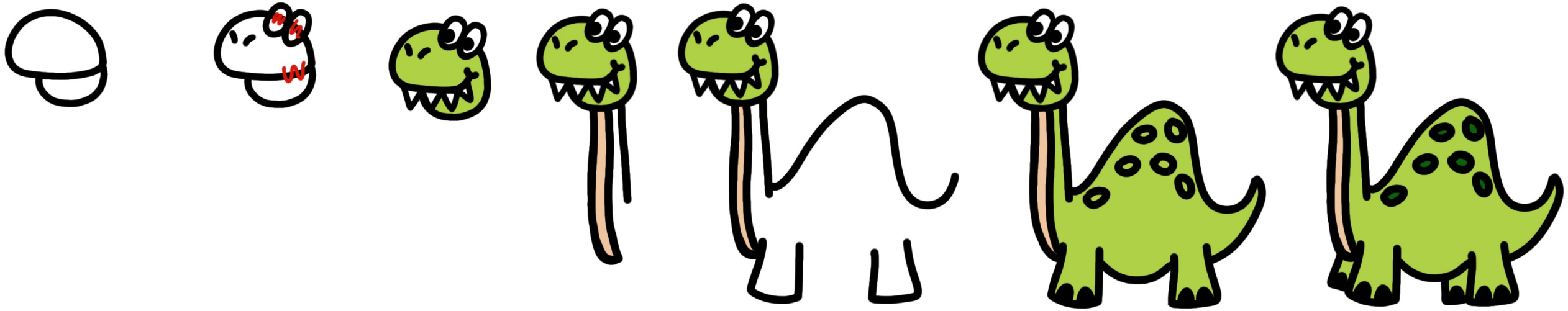

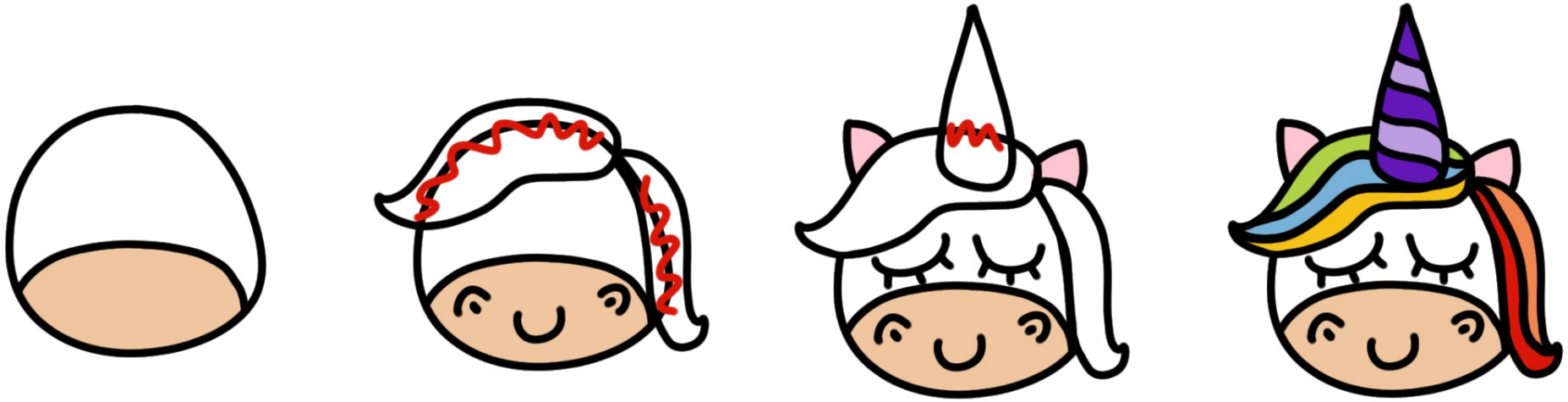

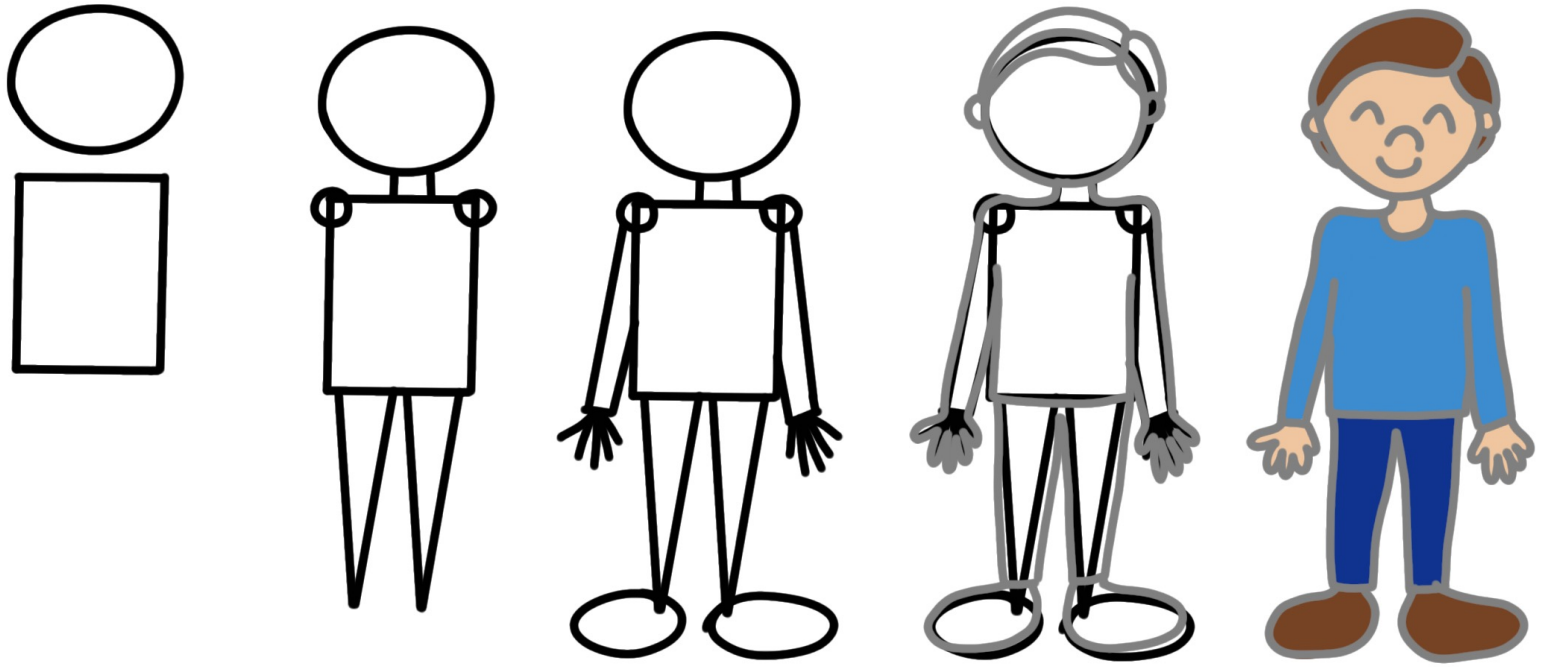

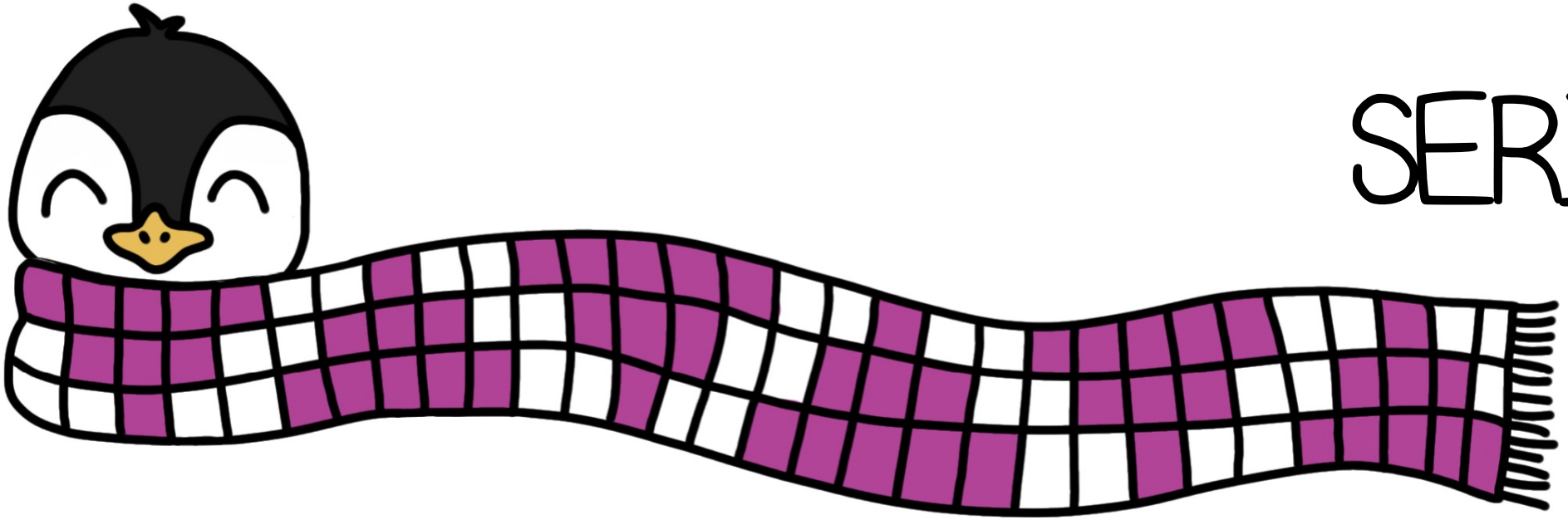

SERIES

Mans de Ouro

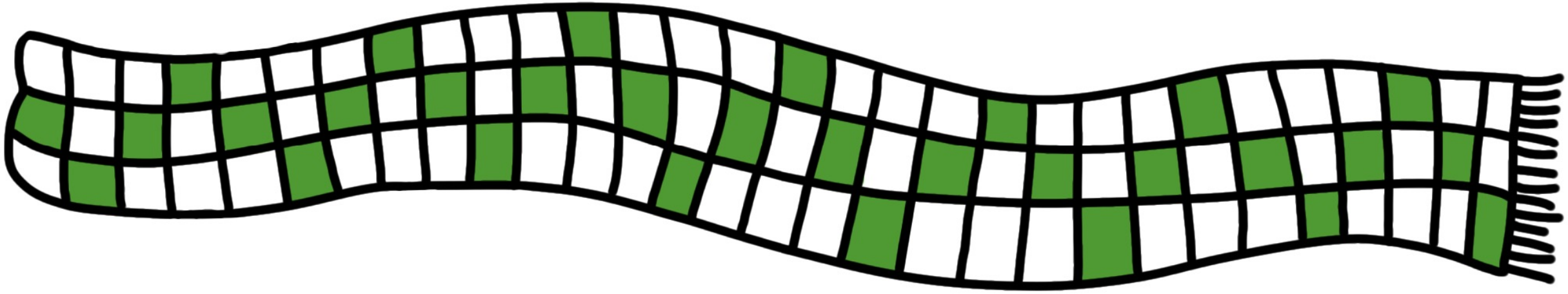

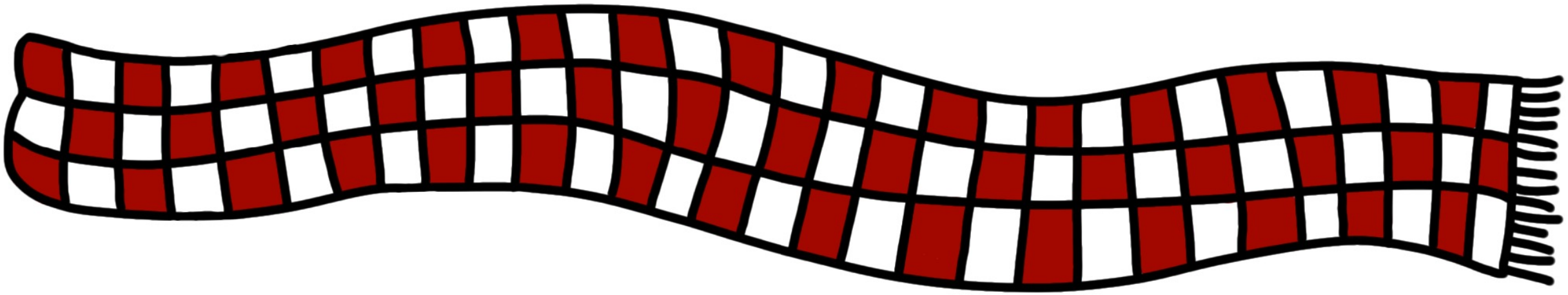

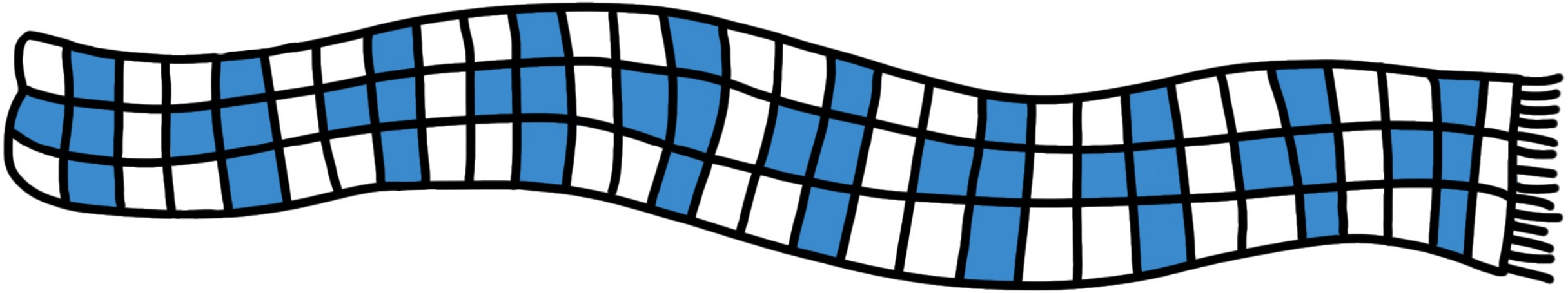

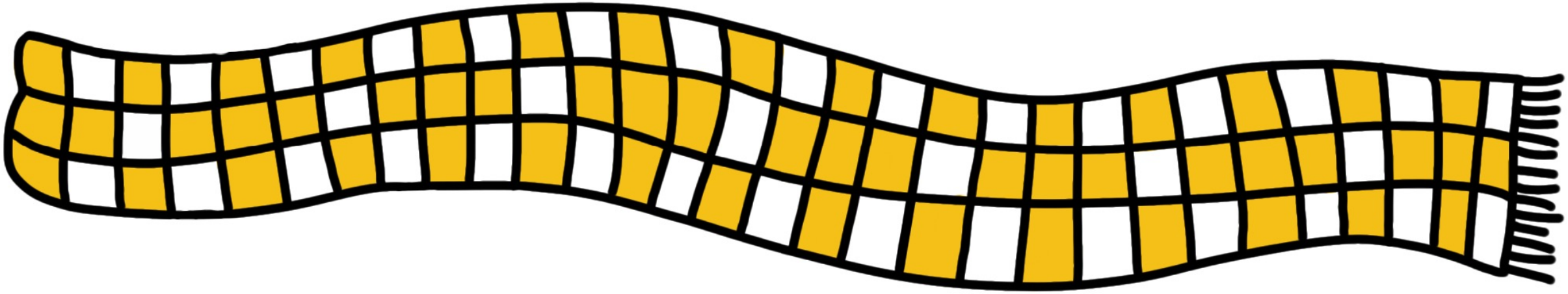

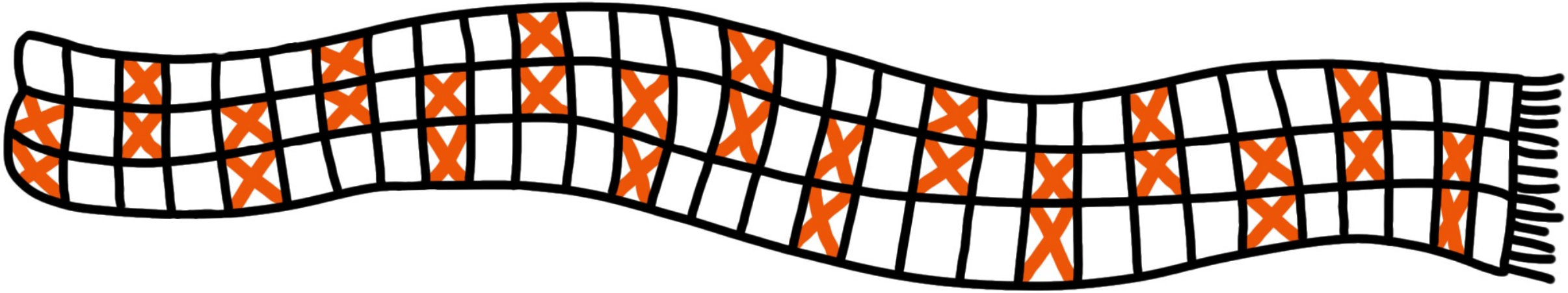

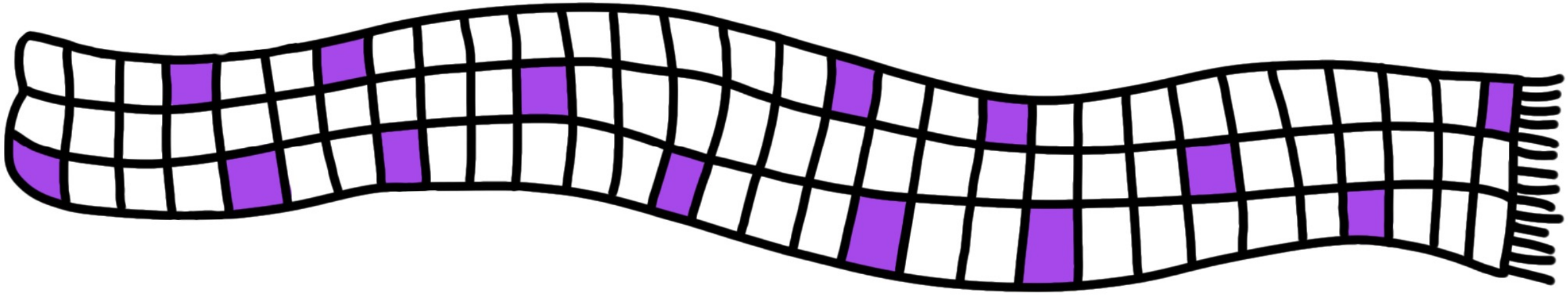

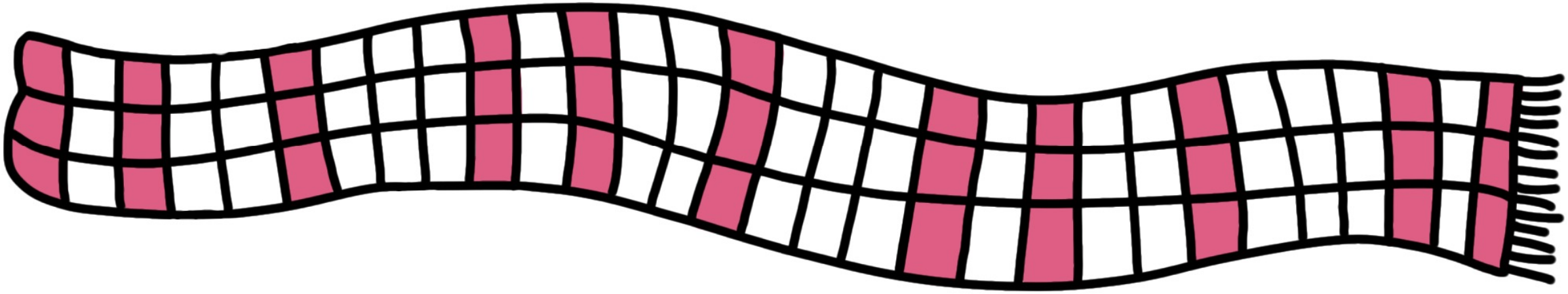

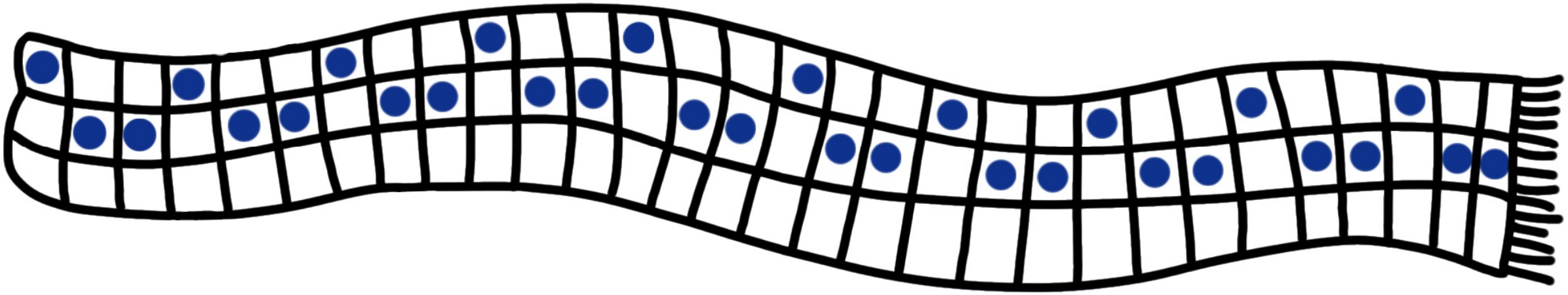

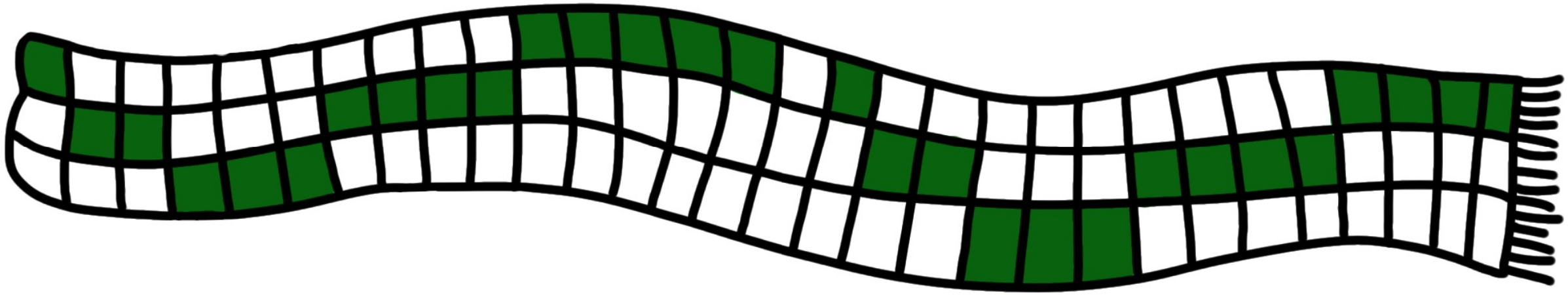

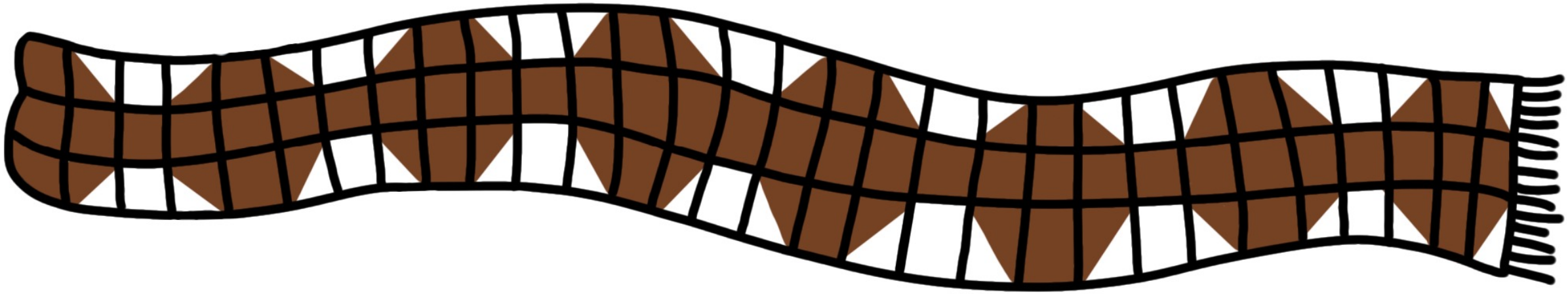

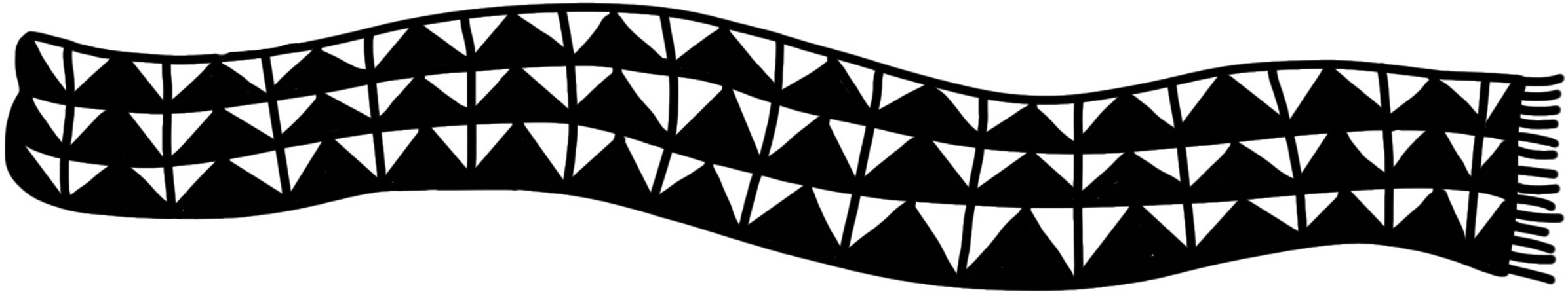

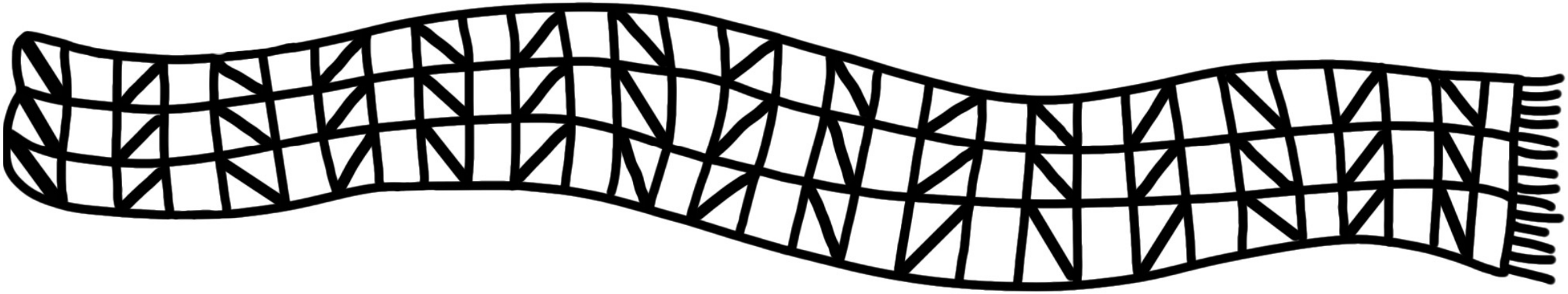

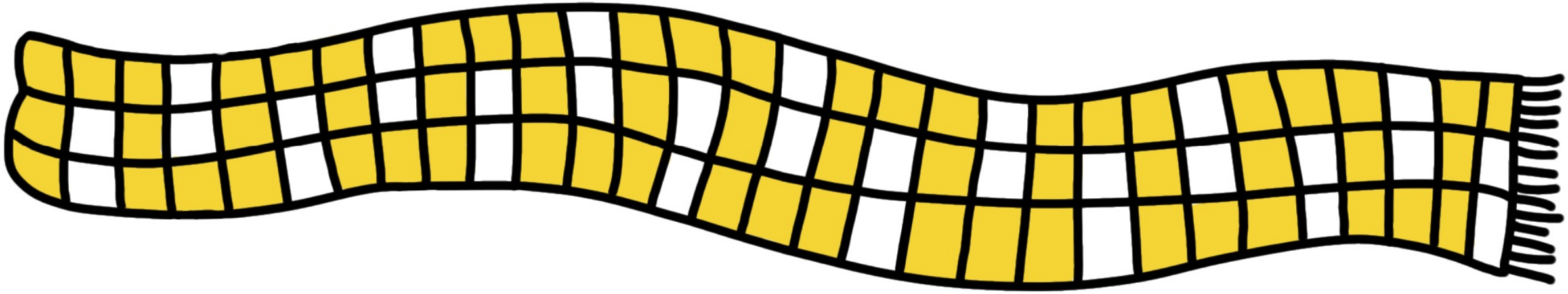

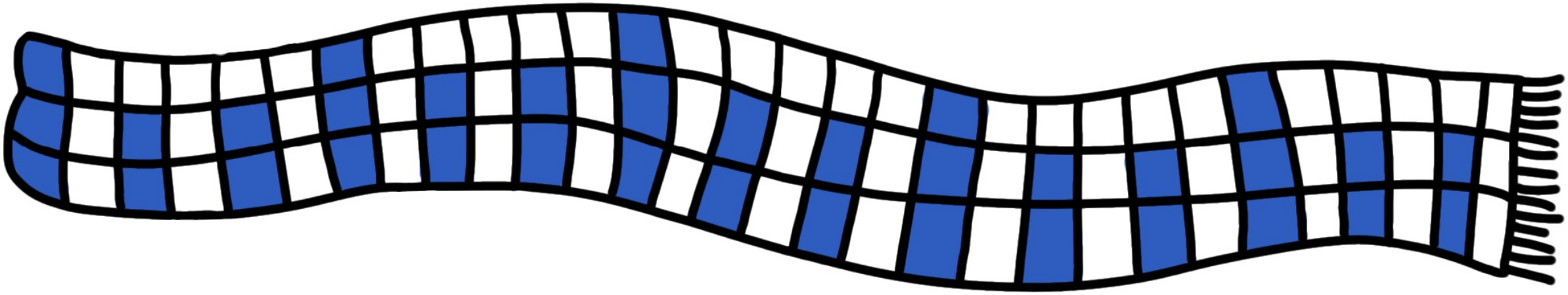

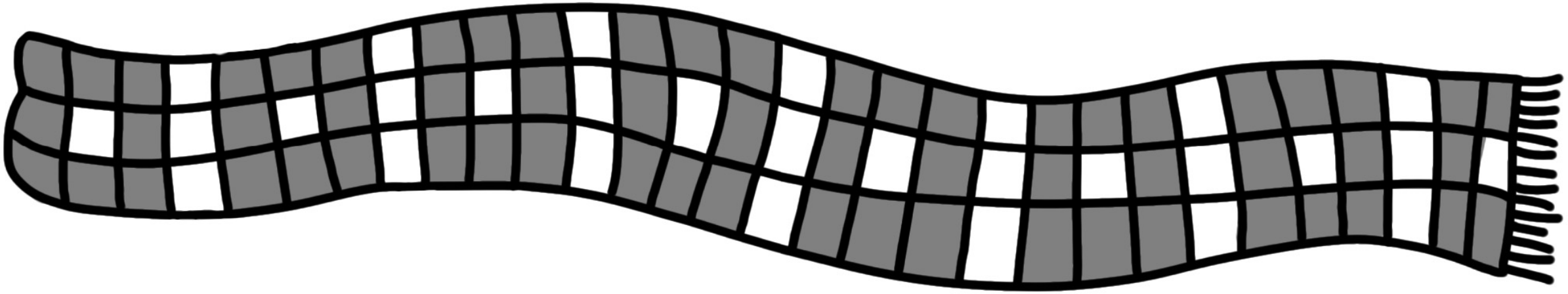

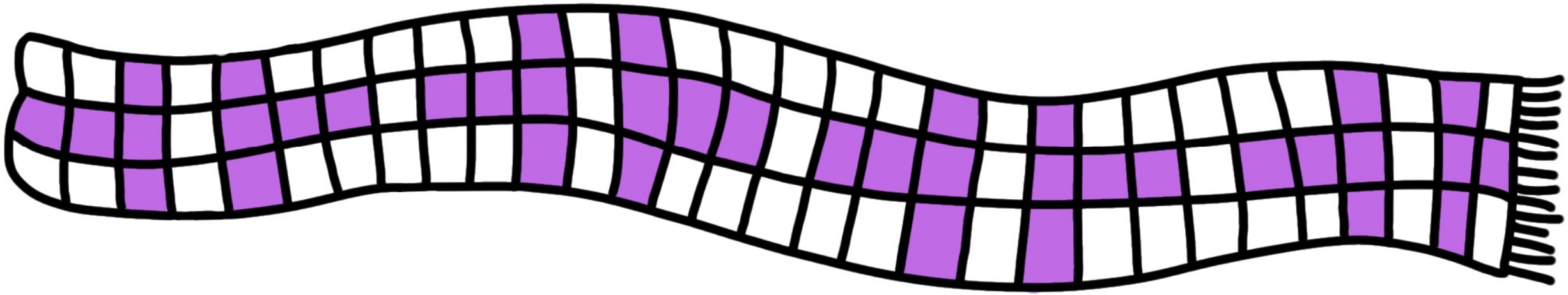

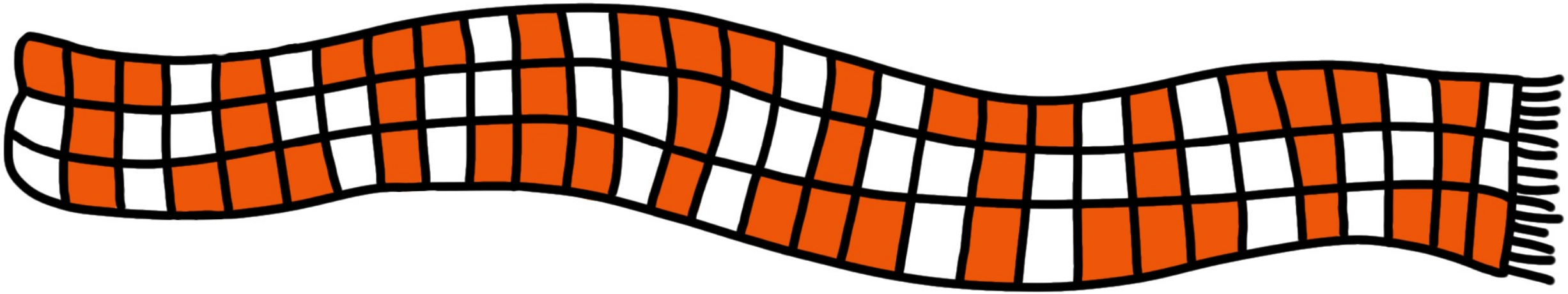

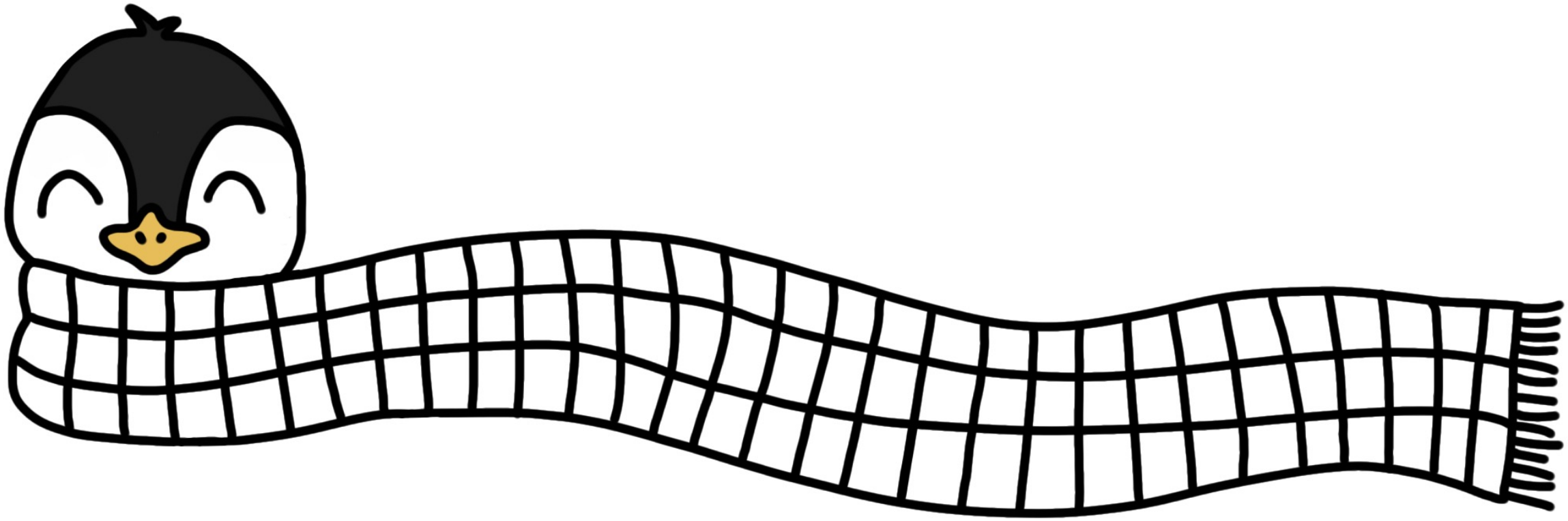

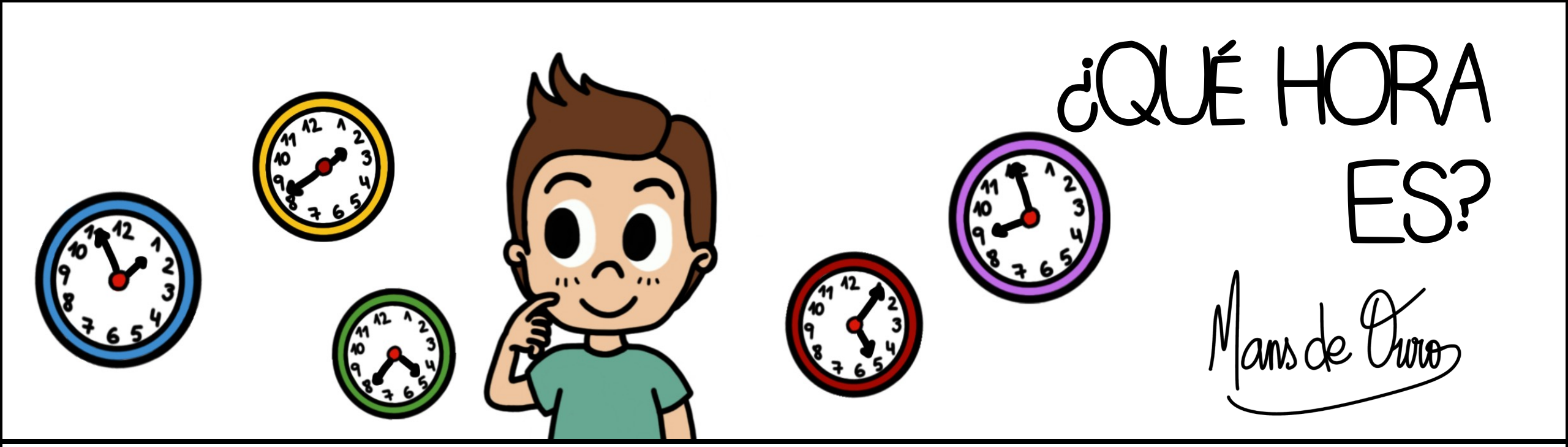

Rocío suele levantarse siempre a las ocho en punto para ir al cole. Llega para comer a las dos y cuarto. Y después de una tarde de juegos, cena a las nueve y media.

María es muy madrugadora, se levanta y desayuna a las siete menos cuarto. Llega de trabajar y hace la comida a las tres en punto y cena a las diez menos cinco.

Rocío suele levantarse siempre a las ocho en punto para ir al cole. Llega para comer a las dos y cuarto. Y después de una tarde de juegos, cena a las nueve y media.

Sara se levanta por la mañana a las doce y veinte. Come a las cuatro menos veinticinco y cena a las once menos cuarto.

Iván desayuna a las nueve y media. Va a trabajar y vuelve para comer a las dos y diez. Por la noche se acuesta pronto, por eso cena a las ocho y cuarto.

Pili desayuna a las diez menos cinco. Come a las cuatro en punto y cena a las once menos diez.

A Carlos le suena el despertador a las siete en punto de la mañana. Vuelve de trabajar a la una y media y por la noche cena con sus amigos a las nueve y veinte.

Ana se levanta muy pronto, son las cinco y media cuando suena el despertador. Come a las doce y media y cena a las seis en punto. Parece británica.

A Pepe se le pegan las sábanas todos los días. Se levanta a la una y media. Después de comer vuelve a tomarse la siesta hasta las cinco menos cuarto. Y a las diez en punto ¡ya está otra vez en cama!

Carla se despierta y desayuna con su hermana a las nueve en punto. Come a las dos y cinco y cena con su familia a las nueve menos cuarto.

Vega se levanta y desayuna todos los días a las ocho de la mañana. Come a las tres y diez y, después de un duro día de cole, cena y se va para cama a las nueve y media.

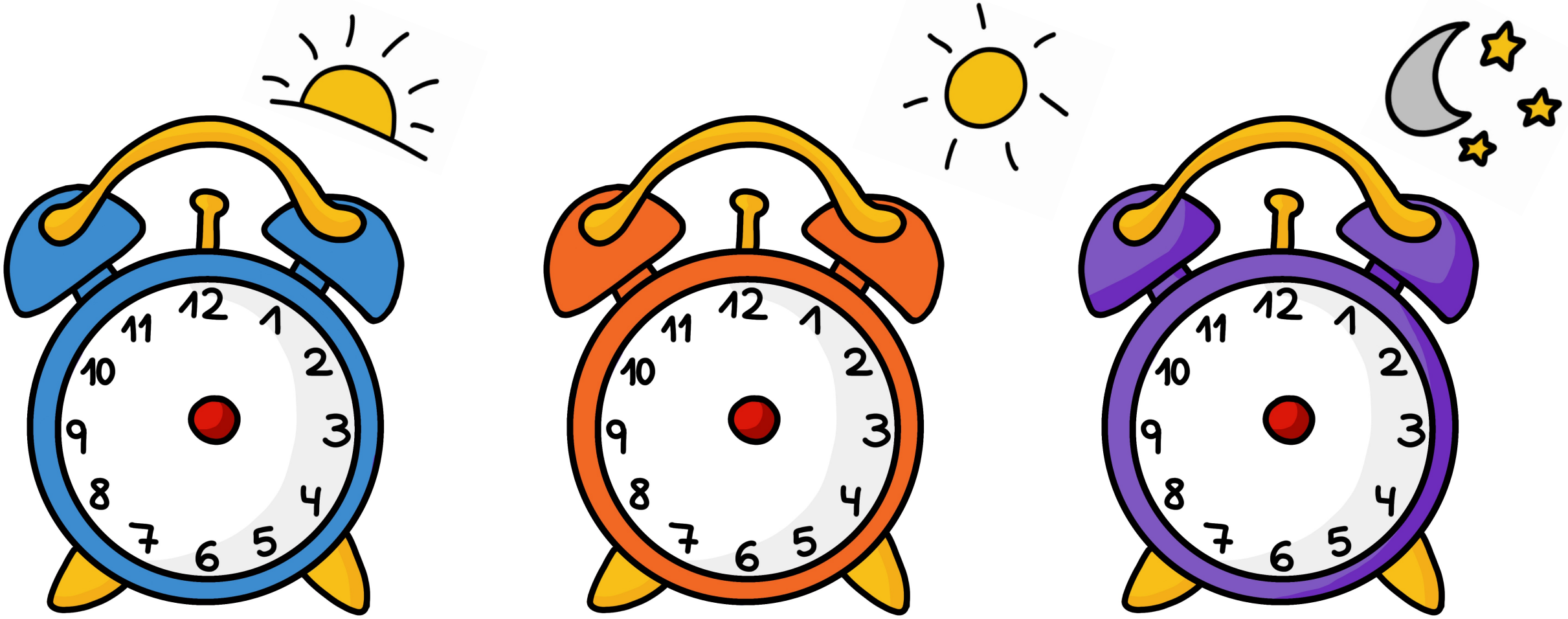
12 1 2 3 4 5 6 7 8 9 10 11
12 1 2 3 4 5 6 7 8 9 10 11
12 1 2 3 4 5 6 7 8 9 10 11